KEMENTERIAN PENDIDIKAN DAN KEBUDAYAAN
DIREKTORAT JENDERAL PENDIDIKAN ANAK USIA DINI,
PENDIDIKAN DASAR DAN PENDIDIKAN MENENGAH
DIREKTORAT SEKOLAH MENENGAH ATAS
2020

BERANI JUJUR! HEBAT!

JUJUR ADALAH LANGKAH AWAL BERANTAS KORUPSI

ZI-WBK

Modul Pembelajaran SMA

KIMIA

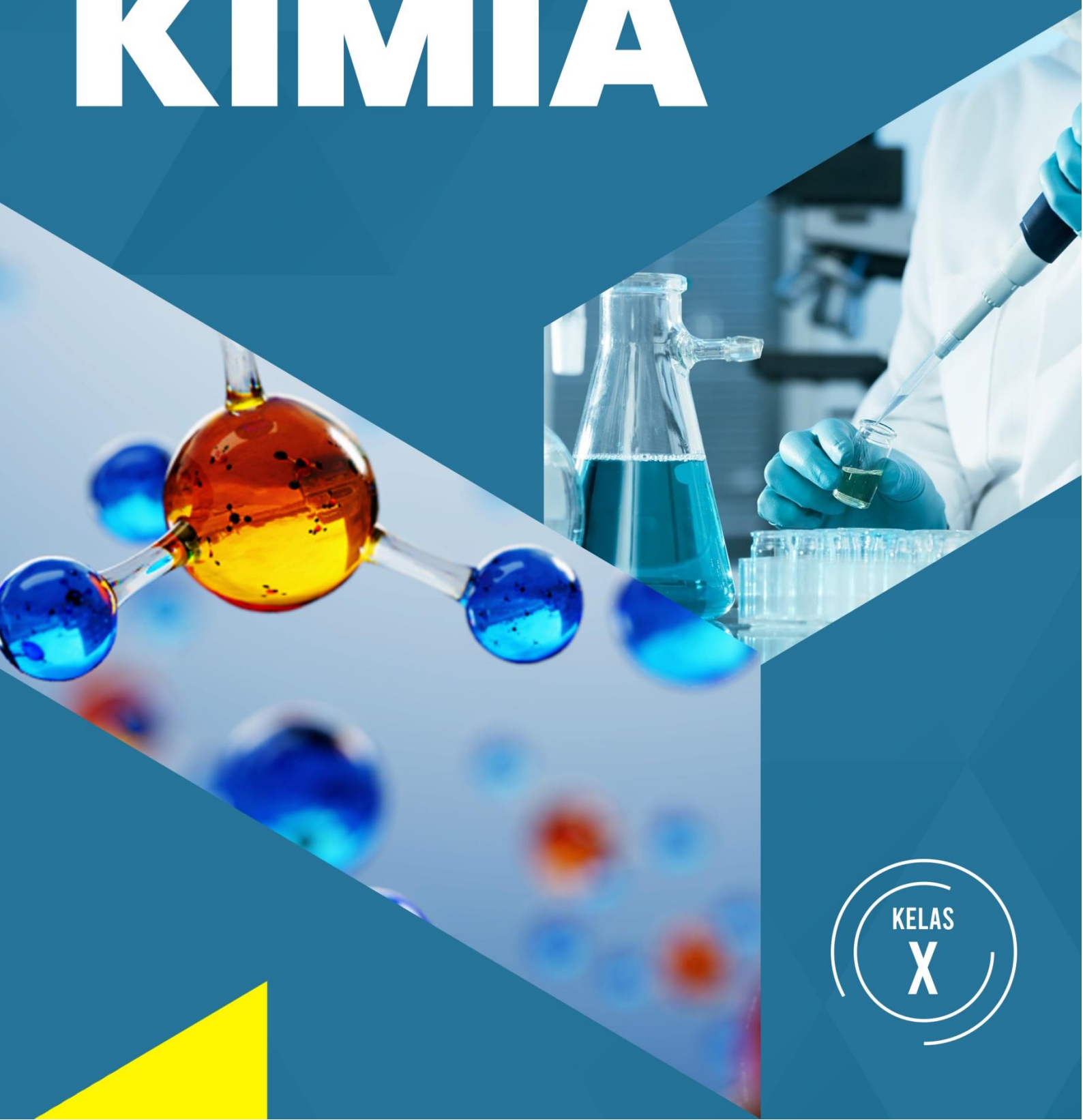

KELAS X

STOIKIOMETRI

KIMIA KELAS X

PENYUSUN
Wiwik Indah Kusumaningrum, S.Pd., M.Pd.

SMA Negeri 9 Semarang

DAFTAR ISI

PENYUSUN 2
DAFTAR ISI 3
GLOSARIUM 5
PETA KONSEP 6
PENDAHULUAN 7
A. Identitas Modul 7
B. Kompetensi Dasar 7
C. Deskripsi Singkat Materi 7
D. Petunjuk Penggunaan Modul 7
E. Materi Pembelajaran 8
KEGIATAN PEMBELAJARAN 1 9
TATA NAMA, LAMBANG DAN RUMUS SENYAWA 9
A. Tujuan Pembelajaran 9
B. Uraian Materi 9
C. Rangkuman 13
D. Penugasan Mandiri 14
E. Latihan Soal 14
F. Penilaian Diri 14
KEGIATAN PEMBELAJARAN 2 15
PERSAMAAN REAKSI 15
A. Tujuan Pembelajaran 15
B. Uraian Materi 15
C. Rangkuman 17
D. Latihan Soal 17
E. Penilaian Diri 20
KEGIATAN PEMBELAJARAN 3 21
HUKUM-HUKUM DASAR KIMIA 21
A. Tujuan Pembelajaran 21
B. Uraian Materi 21
C. Rangkuman 25
D. Penugasan Mandiri 25
E. Latihan Soal 26
F. Penilaian Diri 28
KEGIATAN PEMBELAJARAN 4 29

KONSEP MOL 29
A. Tujuan Pembelajaran 29
B. Uraian Materi 29
C. Rangkuman 34
D. Penugasan Mandiri 35
E. Latihan Soal 35
F. Penilaian Diri 39
KEGIATAN PEMBELAJARAN 5 40
KOMPOSISI ZAT DAN PEREAKSI PEMBATAS 40
A. Tujuan Pembelajaran 40
B. Uraian Materi 40
C. Rangkuman 44
D. Penugasan Mandiri 44
E. Latihan Soal 44
F. Penilaian Diri 46
EVALUASI 47
KUNCI JAWABAN EVALUASI 50
DAFTAR PUSTAKA 51

GLOSARIUM

Keadaan standar (STP)	:	keadaan suhu 0 ^{0}C dan tekanan 1 atmosfer
Koefisien reaksi	:	angka yang terdapat di depan rumus kimia dalam suatu persamaan reaksi.
Massa atom relatif	:	Perbandingan massa atom dengan suatu unsur terhadap 1/12 massa atom C-12.
Massa molekul relatif	:	jumlah massa relatif semua atom dalam molekul.
Mol	:	kuantitas zat yang mempunyai massa (dalam gram) sebanyak massa atom/molekul relatifnya.
Pereaksi	:	zat yang berubah selama reaksi dan ditulis di sebelah kiri persamaan reaksi.
Pereaksi pembatas	:	pereaksi yang habis lebih dahulu dan membatasi jalannya reaksi sehingga tidak ada reaksi lebih lanjut.
Persamaan reaksi	:	suatu persamaan yang menggambarkan zat-zat kimia yang terlibat sebelum dan sesudah reaksi kimia, baik secara kualitatif maupun kuantitatif.
Rumus empiris	:	menyatakan perbandingan terkecil atom-atom dalam senyawa.
Rumus molekul	:	menyatakan jumlah atom-atom dalam senyawa, merupakan kelipatan dari rumus empirisnya

PETA KONSEP

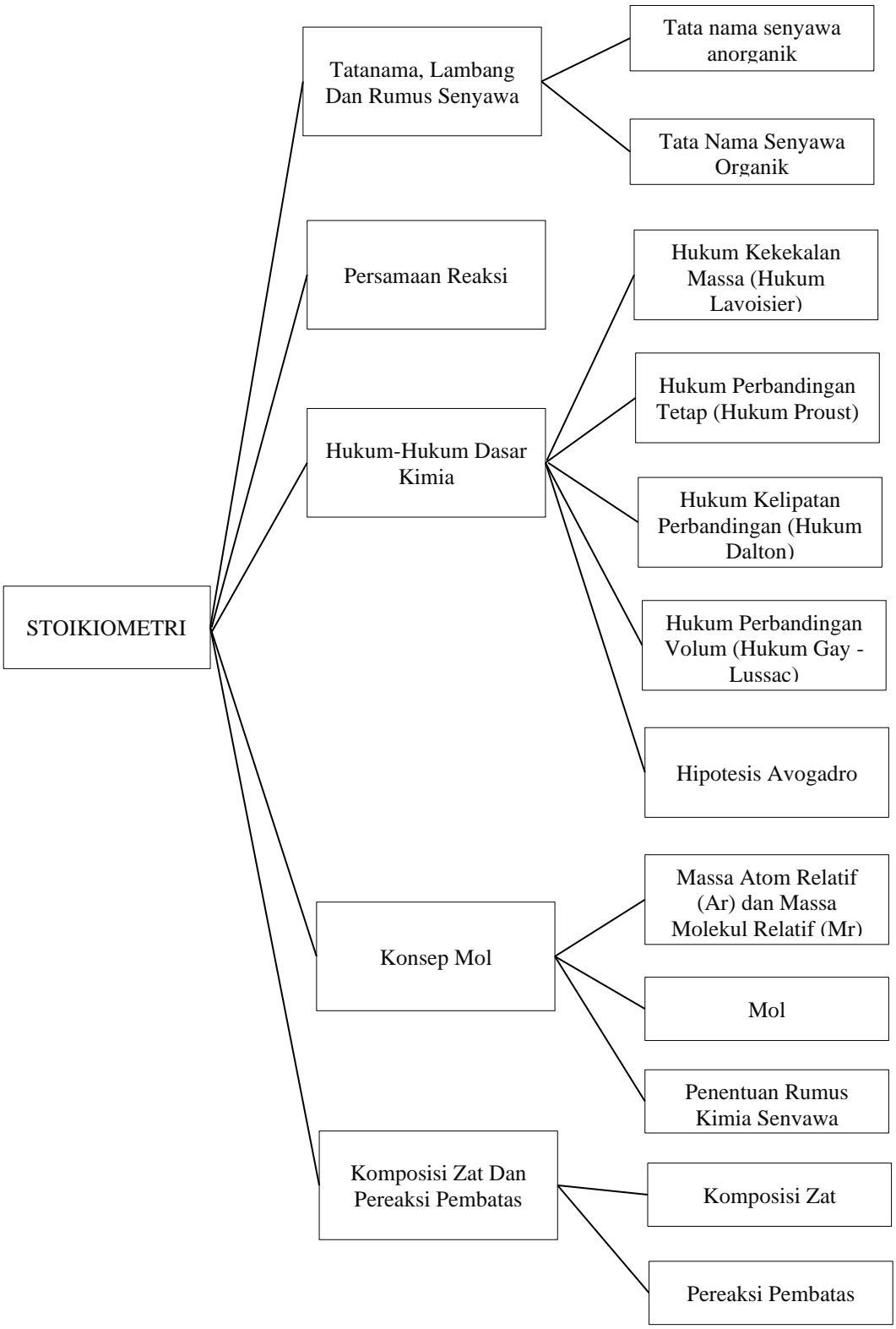
STOIKIOMETRI
Tatanama, Lambang Dan Rumus Senyawa
Tata nama senyawa anorganik
Tata Nama Senyawa Organik
Persamaan Reaksi
Hukum-Hukum Dasar Kimia
Hukum Kekekalan Massa (Hukum Lavoisier)
Hukum Perbandingan Tetap (Hukum Proust)
Hukum Kelipatan Perbandingan (Hukum Dalton)
Hukum Perbandingan Volum (Hukum Gay - Lussac)
Hipotesis Avogadro
Konsep Mol
Massa Atom Relatif (Ar) dan Massa Molekul Relatif (Mr)
Mol
Penentuan Rumus Kimia Senyawa
Komposisi Zat Dan Pereaksi Pembatas
Komposisi Zat
Pereaksi Pembatas

PENDAHULUAN

A. Identitas Modul

Mata Pelajaran : Kimia
Kelas : X MIPA
Alokasi Waktu : 15 Jam Pelajaran
Judul Modul : Stoikiometri

B. Kompetensi Dasar

3.10. Menerapkan hukum-hukum dasar kimia, konsep massa molekul relatif, persamaan kimia, konsep mol, dan kadar zat untuk menyelesaikan perhitungan kimia.
4.10. Menganalisis data hasil percobaan menggunakan hukum-hukum dasar kimia kuantitatif.

C. Deskripsi Singkat Materi

Apa kabar peserta didik yang hebat? Semoga Ananda selalu sehat dan semangat dalam kondisi apapun ya. Aamiin. Selamat berjumpa Kembali di modul pembelajaran Kimia.

Pada modul ini Ananda akan belajar tentang hukum-hukum dasar kimia, konsep massa molekul relatif, persamaan kimia, konsep mol, dan kadar zat untuk menyelesaikan perhitungan kimia. Materi ini sangat erat jika dikaitkan dalam kehidupan sehari-hari. Contohnya manfaat stoikiometri dalam bidang pertanian untuk menganalisis komposisi pupuk, dalam bidang kedokteran untuk menentukan unsur atau senyawa dalam sebuah sampel misalnya sampel darah, urin, rambut dan lain sebagainya.

Stoikiometri juga merupakan materi prasyarat untuk belajar materi kimia berikutnya. Oleh sebab itu Ananda harus secara sungguh-sungguh mempelajari materi dalam modul ini. Mari kita pelajari bersama.

D. Petunjuk Penggunaan Modul

Untuk menggunakan modul ini Ananda diminta mengikuti langkah-langkah berikut:

1. Bacalah peta konsep dan pahami keterkaitan antar materi Stoikiometri.
2. Berikan respon pada kegiatan mengamati gambar, kemudian pahami materi pembelajaran dan contoh soal.
3. Perdalam pemahamanmu tentang materi Stoikiometri dengan membuat ringkasan seperti pada bagian rangkuman, baru kemudian mengerjakan latihan soal.
4. Kerjakan kegiatan yang terdapat pada Penugasan Mandiri dengan penuh kejujuran dan tanggung jawab untuk penguatan pemahaman terhadap materi yang telah dipelajari.
5. Akhiri kegiatan dengan mengisi penilaian diri dengan jujur dan ulangi lagi pada bagian yang masih belum sepenuhnya dimengerti.
6. Kerjakan soal evaluasi di akhir modul.

E. Materi Pembelajaran

Modul ini terbagi menjadi **5** kegiatan pembelajaran dan di dalamnya terdapat uraian materi, contoh soal, soal latihan dan soal evaluasi.

Pertama : Tata Nama, Lambang Dan Rumus Senyawa
Kedua : Persamaan Reaksi
Ketiga : Hukum-Hukum Dasar Kimia
Keempat : Konsep Mol
Kelima : Komposisi Zat dan Pereaksi Pembatas

KEGIATAN PEMBELAJARAN 1
TATA NAMA, LAMBANG DAN RUMUS SENYAWA

A. Tujuan Pembelajaran

Materi pada Kegiatan Pembelajaran 1 ini merupakan materi prasyarat untuk Kegiatan Pembelajaran berikutnya. Jadi setelah membaca dan mengikuti langkah-langkah atau arahan pada modul ini diharapkan Ananda dapat :

1. Memberi nama senyawa anorganik.
2. Menuliskan rumus senyawa anorganik.
3. Memberi nama senyawa organik.
4. Menuliskan rumus senyawa organik.

B. Uraian Materi

Ananda yang hebat, setiap senyawa perlu mempunyai nama spesifik. Seperti halnya penamaan unsur, pada mulanya penamaan senyawa didasarkan pada berbagai hal, seperti nama tempat, nama orang, atau sifat tertentu dari senyawa yang bersangkutan. Sebagai contoh:

a. Garam glauber, yaitu natrium sulfat (Na_2SO_4) yang ditemukan oleh J. R. Glauber.
b. Salmiak atau amonium klorida (NH_4Cl), yaitu suatu garam yang awal mulanya diperoleh dari kotoran sapi di dekat kuil untuk dewa Jupiter Amon di Mesir.
c. Soda pencuci, yaitu natrium karbonat (Na_2CO_3) yang digunakan untuk melunakkan air (membersihkan air dari ion Ca^{2+} dan ion Mg^{2+}).
d. Garam $NaHCO_3$ (natrium bikarbonat) digunakan untuk pengembang dalam pembuatan kue.

Namun, karena setiap tahun para ahli kimia di seluruh dunia mensintesis ribuan jenis senyawa baru, maka perlu suatu aturan agar mempermudah dalam penamaan dan mempelajarinya. Untuk memudahkan pengenalan nama dan mencegah kesimpangsiuran dalam memberi nama senyawa kimia, IUPAC (*International Union of Pure and Applied Chemistry*) membuat suatu aturan penamaan. Aturan IUPAC dalam penamaan senyawa kimia dibedakan untuk senyawa anorganik dan senyawa organik.

1. Tata nama senyawa anorganik

Senyawa anorganik terdiri dari senyawa dari non logam dan non logam, senyawa dari logam dan non logam, senyawa asam, basa dan garam.

a. Tata Nama Senyawa Kovalen

Senyawa biner dari dua non-logam umumnya adalah senyawa molekul.

1) Rumus Senyawa

Unsur yang terdapat lebih dahulu dalam urutan berikut ditulis di depan.

B – Si – C – S – As – P – N – H – S – I – Br – Cl – O – F

Rumus kimia amonia lazim ditulis sebagai NH_3 bukan H_3N dan rumus kimia air lazim ditulis sebagai H_2O bukan OH_2.

2) Nama Senyawa

Penamaan dimulai dari nama non-logam pertama diikuti nama non-logam kedua yang diberi akhiran –ida.

Contoh:

- HCl = hidrogen klorida
- H_2S = hidrogen sulfida

Jika pasangan unsur yang bersenyawa membentuk lebih dari satu jenis senyawa, maka senyawa-senyawa itu dibedakan dengan menyebutkan angka indeks dalam bahasa Yunani sebagai berikut.

1 = mono	6 = heksa
2 = di	7 = hepta
3 = tri	8 = okta
4 = tetra	9 = nona
5 = penta	10 = deka

Indeks satu (mono) di depan tidak perlu disebutkan.

Contoh:

- CO = karbon monoksida **bukan** monokarbon monoksida
- CO_2 = karbon dioksida **bukan** monokarbon dioksida
- N_2O_4= dinitrogen tetraoksida
- N_2O_3= dinitrogen trioksida

Senyawa yang sudah umum dikenal tidak perlu mengikuti aturan di atas.

Contoh:
- H_2O = air
- NH_3 = amonia
- CH_4 = metana

b. Tata Nama Senyawa Ion

Senyawa dari logam dan non-logam umumnya merupakan senyawa ion. Logam membentuk ion positif (kation) dan non-logam membentuk ion negatif (anion). Di bawah ini nama beberapa kation logam dan anion non-logam (monoatom dan poliatom) yang perlu dikuasai agar tidak mengalami kesukaran dalam penulisan rumus kimia dan nama senyawa.

Tabel 1. Beberapa Jenis Kation

No.	Rumus	Nama Ion	No.	Rumus	Nama Ion
1.	Na^+	Natrium	13.	Pb^{2+}	Timbal(II)
2.	K^+	Kalium	14.	Pb^{4+}	Timbal(IV)
3.	Ag^+	Argentum/Perak	15.	Fe^{2+}	Besi(II)
4.	Mg^{2+}	Magnesium	16.	Fe^{3+}	Besi(III)
5.	Ca^{2+}	Kalsium	17.	Hg^+	Raksa(I)
6.	Sr^{2+}	Stronsium	18.	Hg^{2+}	Raksa(II)
7.	Ba^{2+}	Barium	19.	Cu^+	Tembaga(I)
8.	Zn^{2+}	Seng	20.	Cu^{2+}	Tembaga(II)
9.	Ni^{2+}	Nikel	21.	Au^+	Emas(I)
10.	Al^{3+}	Aluminium	22.	Au^{3+}	Emas(III)
11.	Sn^{2+}	Timah(II)	23.	Pt^{4+}	Platina(IV)
12.	Sn^{4+}	Timah(IV)	24.	NH_4^+	Amonium

Sumber: Chemistry, The Molecular Nature of Matter & Change, Martin S. Silbergberg, 2000.

Tabel 2. Beberapa Jenis Anion

No.	Rumus	Nama Ion	No.	Rumus	Nama Ion
1.	OH^-	Hidroksida	16.	$C_2O_4^{2-}$	Oksalat
2.	F^-	Fluorida	17.	PO_3^{3-}	Fosfit
3.	Cl^-	Klorida	18.	PO_4^{3-}	Fosfat
4.	Br^-	Bromida	19.	AsO_3^{3-}	Arsenit
5.	I^-	Iodida	20.	AsO_4^{3-}	Arsenat
6.	CN^-	Sianida	21.	SbO_3^{3-}	Antimonit
7.	O^{2-}	Oksida	22.	SbO_4^{3-}	Antimonat
8.	S^{2-}	Sulfida	23.	ClO^-	Hipoklorit
9.	NO_2^-	Nitrit	24.	ClO_2^-	Klorit
10.	NO_3^-	Nitrat	25.	ClO_3^-	Klorat
11.	CH_3COO^-	Asetat	26.	ClO_4^-	Perklorat
12.	CO_3^{2-}	Karbonat	27.	MnO_4^-	Permanganat
13.	SiO_3^{2-}	Silikat	28.	MnO_4^{2-}	Manganat
14.	SO_3^{2-}	Sulfit	29.	CrO_4^{2-}	Kromat
15.	SO_4^{2-}	Sulfat	30.	$Cr_2O_7^{2-}$	Dikromat

Sumber: Chemistry, The Molecular Nature of Matter & Change, Martin S. Silbergberg, 2000.

1) Rumus Senyawa

Unsur logam ditulis di depan. Contohnya, rumus kimia natrium klorida ditulis NaCl bukan ClNa. Rumus senyawa ion:

$$b\,X^{a+} + a\,Y^{b-} \longrightarrow X_bY_a$$

Untuk a dan b sama dengan angka 1 tidak perlu ditulis. Rumus senyawa ion ditentukan oleh perbandingan muatan kation dan anionnya. Jumlah muatan positif sama dengan jumlah muatan negatif.

Contoh:

- $Na^+ + Cl^- \longrightarrow NaCl$ Natrium Klorida
- $2Na^+ + SO_4^{2-} \longrightarrow Na_2SO_4$ Natrium Sulfat
- $Fe^{2+} + 2Cl^- \longrightarrow FeCl_2$ Besi(II) Klorida

2) Nama Senyawa Ion

Nama senyawa ion adalah rangkaian nama kation (di depan) dan nama anion (di belakang), angka indeks tidak disebut.

Contoh:

- NaCl = Natrium Klorida
- $CaCl_2$ = Kalsium Klorida
- Na_2SO_4 = Natrium Sulfat
- $Al(NO_3)_3$ = Aluminium Nitrat

Jika unsur logam mempunyai lebih dari satu jenis bilangan oksidasi, maka senyawa-senyawanya dibedakan dengan menuliskan bilangan oksidasinya, yang ditulis dalam tanda kurung dengan angka Romawi di belakang nama unsur logam tersebut.

Contoh:

- Cu_2O = Tembaga(I) Oksida
- CuO = Tembaga(II) Oksida
- $FeCl_2$ = Besi(II) Klorida
- $FeCl_3$ = Besi(III) Klorida

Selain dinamakan secara IUPAC, senyawa kimia juga dinamakan berdasarkan nama dagang yang disebut dengan nama trivial. Dalam penamaan trivial, nama Latin logam diikuti dengan akhiran "o" untuk ion logam yang bermuatan lebih rendah dan akhiran "i"untuk yang bermuatan lebih tinggi. Contoh:

- $FeCl_2$ = Ferro Klorida
- $FeCl_3$ = Ferri Klorida

c. Tata Nama Senyawa Asam

Rumus asam terdiri atas atom hidrogen (di depan, dapat dianggap sebagai ion H^+) dan suatu anion yang disebut ion sisa asam. Akan tetapi, perlu diingat bahwa asam adalah senyawa kovalen, bukan senyawa ion. Nama anion sisa asam sama dengan asam yang bersangkutan tanpa kata asam.

Contoh:

$H_3PO_4 \longrightarrow 3\ H^+ + PO_4^{3-}$

↓ ↓

ion asam anion sisa asam (fosfat)

Nama asam tersebut adalah asam fosfat.

Rumus molekul dan nama dari beberapa asam yang lazim ditemukan dalam laboratorium dan kehidupan sehari-hari adalah:

H_2SO_4 : Asam Sulfat (dalam aki)
HNO_3 : Asam Nitrat
H_3PO_4 : Asam Fosfat
CH_3COOH : Asam Asetat (Asam Cuka)

(Martin S. Silberberg, 2000)

d. Tata Nama Senyawa Basa

Basa adalah zat yang di dalam air dapat menghasilkan ion OH^-. Larutan basa bersifat kaustik, artinya jika terkena kulit terasa licin seperti bersabun. Pada umumnya basa adalah senyawa ion yang terdiri dari kation logam dan anion OH^-.

Nama senyawa basa sama dengan nama kationnya yang diikuti kata hidroksida.

Contoh:

$NaOH \longrightarrow Na^+ + OH^-$

↓ ↓

Natrium Hidroksida

$Ca(OH)_2 \longrightarrow Ca^{2+} + 2OH^-$

↓ ↓

Kalsium Hidroksida

$Al(OH)_3$: Aluminium Hidroksida
$Cu(OH)_2$: Tembaga(II) Hidroksida
$Ba(OH)_2$: Barium Hidroksida

e. Tata Nama Senyawa Garam

Garam adalah senyawa ion yang terdiri dari kation basa dan anion sisa asam. Rumus dan pemberian nama senyawa garam sama dengan senyawa ion.

Tabel 3. Tata Nama Garam

Kation	Anion	Rumus Garam	Nama Garam
Na^+	NO_2^-	$NaNO_2$	natrium nitrit
Mg^{2+}	PO_4^{3-}	$Mg_3(PO_4)_2$	magnesium fosfat
Fe^{3+}	SO_4^{2-}	$Fe_2(SO_4)_3$	besi(III) sulfat
Hg^{2+}	Cl^-	$HgCl_2$	raksa(II) klorida
Cu^+	O^{2-}	Cu_2O	tembaga(I) oksida

2. Tata Nama Senyawa Organik

Senyawa organik adalah senyawa-senyawa karbon dengan sifat-sifat tertentu. Pada awalnya, senyawa organik ini tidak dapat dibuat di laboratorium, melainkan hanya dapat diperoleh dari makhluk hidup. Oleh karena itu, senyawa-senyawa karbon tersebut dinamai senyawa organik. Senyawa organik mempunyai tata nama khusus (Ananda akan mempelajari pada materi di kelas XI dan XII). Selain nama sistematis, banyak senyawa organik mempunyai nama lazim atau nama dagang (nama trivial). Beberapa di antaranya sebagai berikut.

Tabel 4. Beberapa Senyawa Organik dan Namanya

Rumus Senyawa	Nama Lazim (Dagang)
CH_4	Metana (gas alam)
$CO(NH_2)_2$	Urea
CH_3COOH	Asam asetat (cuka)
CH_3COCH_3	Aseton (pembersih kuteks)
CHI_3	Iodoform (suatu antiseptic)
HCHO	Formaldehid (bahan formalin)
$CHCl_3$	Kloroform (bahan pembius)
$C_{12}H_{22}O_{11}$	Sukrosa (gula tebu)
$C_6H_{12}O_6$	Glukosa
C_2H_5OH	Alkohol

C. Rangkuman

1. Tata nama senyawa anorganik dikelompokkan menjadi:
   a. Tata nama senyawa kovalen
   b. Tata nama senyawa ion
   c. Tata nama senyawa asam
   d. Tata nama senyawa basa
   e. Tata nama senyawa garam
2. Tata nama senyawa biner dari non logam dan non logam yaitu:
   Nama non logam 1 – nama non logam 2 - ida
3. Jika pasangan unsur yang bersenyawa membentuk lebih dari satu jenis senyawa, maka senyawa-senyawa itu dibedakan dengan menyebutkan angka indeks dalam bahasa Yunani.
4. Nama indeks 1 (mono) di depan tidak perlu disebutkan.
5. Tata nama senyawa ion : Nama kation – nama anion
6. Tata nama senyawa asam : Asam – nama sisa asam/nama anion
7. Tata nama Basa : Nama kation – hidroksida
8. Tata nama garam : Nama kation – nama anion

D. Penugasan Mandiri

Agar Ananda semakin memahami tentang materi di Kegiatan Pembelajaran 1 ini, lakukanlah kegiatan berikut ini secara mandiri!

Carilah beberapa senyawa yang Ananda biasa temukan dalam kehidupan sehari-hari (misalkan pada obat maag atau sabun) kemudian tuliskan rumus senyawanya dan berilah nama senyawa tersebut!

E. Latihan Soal

Berilah nama senyawa-senyawa berikut dengan benar!

1. PCl_5
2. CCl_4
3. KCl
4. MgO
5. NH_4NO_3
6. HClO
7. HCN
8. $Mg(OH)_2$
9. $CuSO_4$
10. CH_4

Kunci Jawaban:

1. Fosfor pentaoksida (skor = 1)
2. Karbon tetraklorida (skor = 1)
3. Kalium klorida (skor = 1)
4. Magnesium oksida (skor = 1)
5. Amonium nitrat (skor = 1)
6. Asam hipoklorit (skor = 1)
7. Asam sianida (skor = 1)
8. Magnesium hidroksida (skor = 1)
9. Tembaga(II) sulfat (skor = 1)
10. Metana (skor = 1)

Pedoman Penskoran

Cocokkanlah jawaban Ananda dengan Kunci Jawaban. Hitunglah jawaban yang benar. Kemudian, gunakan rumus berikut untuk mengetahui tingkat penguasaan Ananda terhadap materi Kegiatan Pembelajaran 1.

$$\text{Nilai} = \frac{\text{Jumlah Skor perolehan}}{\text{Jumlah Skor Maksimum}} \times 100\%$$

Konversi tingkat penguasaan:

90 - 100% = baik sekali
80 - 89% = baik
70 - 79% = cukup
< 70% = kurang

Apabila mencapai tingkat penguasaan 80% atau lebih, Anda dapat meneruskan dengan Kegiatan Pembelajaran 2. **Bagus!** Jika masih di bawah 80%, Anda harus mengulangi materi Kegiatan Pembelajaran 1, terutama bagian yang belum dikuasai.

F. Penilaian Diri

Jawablah pertanyaan-pertanyaan berikut dengan jujur dan bertanggung jawab!

NO	PERTANYAAN	JAWABAN	
		YA	TIDAK
1	Saya dapat memberi nama senyawa anorganik		
2	Saya dapat memberi nama senyawa organik		
3	Saya dapat menuliskan rumus senyawa anorganik		
4	Saya dapat menuliskan rumus senyawa organik		

Catatan :

Bila ada jawaban "Tidak", maka segera lakukan review pembelajaran, terutama pada bagian yang masih "Tidak". Bila semua jawaban "Ya", maka Anda dapat melanjutkan ke pembelajaran berikutnya.

KEGIATAN PEMBELAJARAN 2
PERSAMAAN REAKSI

A. Tujuan Pembelajaran

Materi pada Kegiatan Pembelajaran 2 ini merupakan materi prasyarat untuk Kegiatan Pembelajaran berikutnya. Jadi setelah membaca dan mengikuti langkah-langkah atau arahan pada modul ini diharapkan Ananda dapat menuliskan dan menyetarakan persamaan reaksi kimia.

B. Uraian Materi

PERSAMAAN REAKSI

Ananda yang hebat, pada suatu reaksi kimia terdapat dua jenis zat yaitu pereaksi atau reaktan dan produk atau hasil reaksi. Penulisan reaksi dengan menyatakan lambang unsur atau rumus kimia senyawa yang terlibat dalam reaksi disebut *persamaan reaksi*. Rumus umum persamaan reaksi sebagai berikut.

$$\underbrace{m\mathbf{A} + n\mathbf{B}}_{\text{Reaktan}} \rightarrow \underbrace{p\mathbf{C} + q\mathbf{D}}_{\text{Produk}}$$

Jika Ananda menjumpai reaksi kimia yang belum setara (jumlah atom unsur ruas kiri tidak sama dengan jumlah atom unsur ruas kanan), maka harus disetarakan dulu atau lebih dikenal dengan istilah penyetaraan reaksi kimia. Untuk dapat menyetarakan reaksi kimia silakan Ananda pahami uraian berikut.

1. **Aturan penulisan persamaan reaksi**

   Persamaan reaksi menyatakan kesetaraan jumlah zat-zat yang bereaksi dengan jumlah zat-zat hasil reaksi. Untuk menyatakannya digunakan rumus kimia zat-zat, koefisien reaksi, dan wujud zat.
   Perhatikan contoh berikut:

   $$2Na_{(s)} + Cl_{2\,(g)} \rightarrow 2NaCl_{(s)}$$

   a. **Rumus kimia zat-zat**
   Zat-zat yang terlibat dalam reaksi kimia dinyatakan oleh rumus kimianya. Rumus pereaksi diletakkan di ruas kiri dan hasil reaksi diletakkan di ruas kanan. Kedua ruas dihubungkan oleh tanda panah yang menyatakan arah reaksi.

   b. **Koefisien reaksi**
   Koefisien reaksi menyatakan jumlah partikel dari setiap pereaksi dan produk reaksi. Pada contoh di atas, 2 molekul Na bereaksi dengan 1 molekul Cl_2 menghasilkan 2 molekul NaCl. Koefisien reaksi 1 umumnya tidak ditulis.
   Untuk menghitung jumlah atom unsur, Ananda perhatikan berikut.
   Rumus menghitung jumlah atom unsur :

   Jumlah atom unsur = indeks X koefisien

Contoh :

Koefisien **$3H_2O$** indeks

Pada 3 molekul H_2O di atas terdapat 6 atom H dan 3 atom O

Pada suatu persamaan reaksi kimia berlaku :

Jumlah atom dari setiap unsur di ruas kanan	=	Jumlah atom dari setiap unsur di ruas kiri

Jika suatu reaksi kimia belum setara maka harus disetarakan dulu dengan urutan atom-atom yang disetarakan sebagai berikut :

Atom Logam – Atom Non Logam selain H dan O – Atom H – Atom O

c. Wujud zat

Meskipun bukan keharusan, terkadang kita perlu mencantumkan wujud zat-zat yang terlibat dalam suatu reaksi. Wujud zat ditulis dengan singkatan dalam tanda kurung, sebagai subskrip di belakang rumus kimia zat yang bersangkutan.

Wujud Zat	Subskrip
Padat *(solid)*	*s*
Cair *(liquid)*	*l*
Gas *(gas)*	*g*
Larut dalam air *(aqueous)*	*aq*

Contoh soal:

Setarakan reaksi berikut:

$Fe + O_2 \rightarrow Fe_2O_3$

- Atom Fe di kiri ada 1 dan di kanan ada 2, maka yang di kiri dikalikan 2:

  $2Fe + O_2 \rightarrow Fe_2O_3$
- Atom O di kiri ada 2 dan di kanan ada 3, maka yang di kiri dikalikan $\frac{3}{2}$:

  $2Fe + \frac{3}{2}O_2 \rightarrow Fe_2O_3$
- Agar tidak ada pecahan, maka semua ruas dikalikan 2:

  $4Fe + 3O_2 \rightarrow 2Fe_2O_3$ *(setara)*

2. Kiat penyetaraan persamaaan reaksi

Sebagian besar persamaan reaksi sederhana dapat disetarakan dengan mudah. Untuk menyetarakan reaksi-reaksi yang cukup sulit, kita dapat memakai **"metode abjad"**.

Perhatikan contoh berikut:

$Pb(NO_3)_2 \rightarrow PbO + NO_2 + O_2$

- Masing-masing koefisien dimisalkan dengan huruf:

$a\ Pb(NO_3)_2 \rightarrow b\ PbO + c\ NO_2 + d\ O_2$

ruas kiri = ruas kanan

Jumlah atom	Pb	a	=	b
	N	2a	=	c
	O	6a	=	b + 2c + 2d (*)

- Salah satu koefisien huruf dimisalkan dengan angka. Misalnya, a =1:

  b = a
  b = 1
  c = 2a
  = 2 × 1
  = 2

  Untuk mencari d, maka harga a, b, c dimasukkan ke persamaan (*):

  6a = b + 2c + 2d
  6 × 1 = 1 + (2 x 2) + 2d
  6 = 5 + 2d
  d = $\frac{1}{2}$

  Diperoleh harga koefisien a = 1, b = 1, c = 2, dan d = $\frac{1}{2}$, maka:

  $$1Pb\ (NO_3)_2 \rightarrow 1PbO + 2NO_2 + \frac{1}{2}\ O_2$$

- Agar tidak ada koefisien berbentuk pecahan, maka masing-masing ruas dikalikan 2:

  $$2Pb\ (NO_3)_2 \rightarrow 2PbO + 4NO_2 + O_2 \qquad \textit{(setara)}$$

C. Rangkuman

1. Pada suatu reaksi kimia terdapat zat pereaksi (reaktan) dan hasil reaksi (produk).
2. Jumlah atom unsur reaktan (ruas kiri panah) harus sama dengan jumlah atom unsur produk (ruas kanan panah).
3. Cara menghitung jumlah atom unsur menggunakan rumus indeks dikalikan koefisien.
4. Urutan atom yang disetarakan adalah atom logam – atom non logam selain H dan O – atom H – atom O.
5. Untuk menyetarakan reaksi-reaksi yang cukup sulit, dapat memakai **"metode abjad"**

D. Latihan Soal

Setarakan reaksi-reaksi di bawah ini!

1. $Fe_2O_3 + CO \rightarrow Fe + CO_2$
2. $CuCl_2 + NaOH \rightarrow Cu\ (OH)_2 + NaCl$
3. $NaOH + H_2SO_4 \rightarrow Na_2SO_4 + H_2O$
4. $Pb\ (NO_3)_2 + NaCl \rightarrow PbCl_2 + NaNO_3$

Kunci Jawaban

1. aFe_2O_3 + bCO → cFe + dCO_2

	ruas kiri		=	ruas kanan	
Jumlah atom	Fe	2a	=	c	
	C	b	=	d	(1)
	O	3a+b	=	2d	(2)

Misalnya a = 1 maka :

- 2a = c
  2 x 1 = c
  c = 2
- Persamaan (1) disubstitusi ke persamaan (2)
  3a+b = 2d
  (3x1) + b = 2b
  3 + b = 2b
  3 = 2b – b
  3 = b
- b = d
  d = 3

Sehingga persamaan reaksinya menjadi

Fe_2O_3 + 3CO → 2Fe + 3 CO_2 *(setara)*

(Skor = 25)

2. $aCuCl_2$ + $bNaOH$ → $cCu(OH)_2$ + $dNaCl$

	ruas kiri		=	ruas kanan	
Jumlah atom	Cu	a	=	c	
	Na	b	=	d	(1)
	H	b	=	2c	
	O	b	=	2c	(2)

Misalnya c = 1 maka :

- a = c
  a = 1
- b = 2c
  b = 2 x 1
  b = 2
- b = d
  d = 2

Sehingga persamaan reaksinya menjadi

$CuCl_2$ + 2NaOH → $Cu(OH)_2$ + 2NaCl *(setara)*

(Skor = 25)

3. $aNaOH$ + bH_2SO_4 → cNa_2SO_4 + dH_2O

	ruas kiri		=	ruas kanan
Jumlah atom	Na	a	=	2c
	S	b	=	c
	H	a+2b	=	2d
	O	a+4b	=	4c + d

Misalnya b = 1 maka :

- b = c
  c = 1
- a = 2c
  a = 2 x 1
  a = 2
- a+2b = 2d

2+(2x1) = 2d
2+2 = 2d
4 = 2d
d = 4 : 2
d = 2

Sehingga persamaan reaksinya menjadi

$2NaOH + H_2SO_4 \rightarrow Na_2SO_4 + 2H_2O$ *(setara)*

(Skor = 25)

4. $aPb(NO_3)_2 + bNaCl \rightarrow cPbCl_2 + dNaNO_3$

	ruas kiri		=	ruas kanan
Jumlah atom	Pb	a	=	c
	Na	b	=	d
	N	2a	=	d
	Cl	b	=	2c
	O	6a	=	3d

Misalnya a = 1 maka :

- a = c
  c = 1
- 2a = d
  2x1 = d
  d = 2
- b = d
  b = 2
- 6a = 3d
  6 x 1 = 3 x 2

Sehingga persamaan reaksinya menjadi

$Pb(NO_3)_2 + 2NaCl \rightarrow PbCl_2 + 2NaNO_3$ *(setara)*

(Skor = 25)

Cocokkanlah jawaban Ananda dengan Kunci Jawaban. Hitunglah jawaban yang benar. Kemudian, gunakan rumus berikut untuk mengetahui tingkat penguasaan Ananda terhadap materi Kegiatan Pembelajaran 2.

$$\text{Nilai} = \frac{\text{Jumlah Skor perolehan}}{\text{Jumlah Skor Maksimum}} \times 100\%$$

Konversi tingkat penguasaan:

90 - 100%	= baik sekali
80 - 89%	= baik
70 - 79%	= cukup
< 70%	= kurang

Apabila mencapai tingkat penguasaan 80% atau lebih, Anda dapat meneruskan dengan Kegiatan Pembelajaran 3. **Bagus!** Jika masih di bawah 80%, Anda harus mengulangi materi Kegiatan Pembelajaran 2, terutama bagian yang belum dikuasai.

E. Penilaian Diri

Jawablah pertanyaan-pertanyaan berikut dengan jujur dan bertanggung jawab!

NO	PERTANYAAN	JAWABAN	
		YA	TIDAK
1	Saya dapat menentukan reaktan dan produk pada suatu persamaan reaksi.		
2	Saya dapat menghitung jumlah atom unsur pereaksi dan hasil reaksi.		
3	Saya dapat menyetarakan suatu reaksi kimia yang belum setara.		

Catatan :

Bila ada jawaban "Tidak", maka segera lakukan review pembelajaran, terutama pada bagian yang masih "Tidak". Bila semua jawaban "Ya", maka Anda dapat melanjutkan ke pembelajaran berikutnya.

KEGIATAN PEMBELAJARAN 3
HUKUM-HUKUM DASAR KIMIA

A. Tujuan Pembelajaran

Materi pada Kegiatan Pembelajaran 3 ini merupakan materi prasyarat untuk Kegiatan Pembelajaran berikutnya. Jadi setelah membaca dan mengikuti langkah-langkah atau arahan pada modul ini diharapkan Ananda dapat:

1. Mengidentifikasi hukum-hukum dasar kimia.
2. Menerapkan hukum-hukum dasar kimia untuk menyelesaikan perhitungan kimia.
3. Menginterpretasi data hasil percobaan menggunakan hukum-hukum dasar kimia.

B. Uraian Materi

HUKUM-HUKUM DASAR KIMIA

Perlu Ananda ketahui bahwa pada awal abad ke-18 para ilmuwan telah melakukan percobaan-percobaan yang mempelajari secara kuantitatif susunan zat dari beberapa reaksi kimia. Mereka menemukan adanya keteraturan-keteraturan yang dinyatakan sebagai hukum-hukum dasar kimia. Hukum dasar kimia yang akan dibahas di sini adalah Hukum Kekekalan Massa (Lavoisier), Hukum Perbandingan Tetap (Proust), Hukum Kelipatan Perbandingan (Dalton), Hukum Perbandingan Volum (Gay Lussac), dan Hipotesis Avogadro.

1. Hukum Kekekalan Massa (Hukum Lavoisier)

Perhatikan reaksi pembakaran kertas. Sepintas lalu dapat kita lihat bahwa massa abu hasil pembakaran lebih kecil daripada massa kertas yang dibakar. Apakah pembakaran kertas disertai pengurangan massa?

Antoine Laurent Lavoisier telah menyelidiki massa zat-zat sebelum dan sesudah reaksi. Lavoisier menimbang zat sebelum bereaksi, kemudian menimbang hasil reaksinya. Ternyata massa zat sebelum dan sesudah reaksi selalu sama.

Perubahan materi yang kita amati dalam kehidupan sehari-hari umumnya berlangsung dalam wadah terbuka. Jika hasil reaksi ada yang berupa gas (seperti pada pembakaran kertas), maka massa zat yang tertinggal menjadi lebih kecil daripada massa semula. Tetapi jika gas yang dihasilkan pada pembakaran kertas juga ditimbang massanya, maka massa zat-zat hasil reaksi akan sama dengan sebelum reaksi.

Ananda dapat lihat data hasil reaksi antara $Pb(NO_3)_2$ dengan KI dalam wadah tertutup menghasilkan PBI_2 dan KNO_3 pada Tabel 1.

Tabel 1. Data percobaan massa zat sebelum dan sesudah reaksi

No. Percobaan	Massa sebelum reaksi $Pb(NO_3)_2$ + KI (gram)	Massa sesudah reaksi PbI_2 dan KNO_3 (gram)
1.	3,315	3,315
2.	4,970	4,970
3.	6,630	6,630

Dari data percobaan tersebut dapat diketahui massa zat sebelum dan sesudah reaksi tidak ada perubahan. Hal tersebut membuktikan Hukum Kekekalan Massa.

> "Di dalam suatu sistem tertutup, massa zat-zat sebelum reaksi sama dengan massa zat sesudah reaksi".

Contoh soal:
Superfosfat adalah pupuk yang mudah larut dalam air. Pupuk ini merupakan campuran antara $Ca(H_2PO_4)_2$ dengan $CaSO_4$ dengan perbandingan jumlah molekul 1 : 2. Pupuk ini dibuat melalui reaksi berikut:
$Ca_3(PO_4) + 2H_2SO_4 \rightarrow Ca(H_2PO_4)_2 + 2CaSO_4$
Jika 300 g $Ca_3(PO_4)_2$ bereaksi sempurna dengan 189,7 g H_2SO_4, berapa massa pupuk superfosfat yang dihasilkan?
Penyelesaian:
$Ca_3(PO_4) + 2H_2SO_4 \rightarrow Ca(H_2PO_4)_2 + 2CaSO_4$
300 g 189,7 g
Berdasarkan hukum kekekalan massa, massa zat sebelum reaksi sama dengan massa zat sesudah reaksi. Jadi, massa pupuk superfosfat yang dihasilkan
= massa $Ca_3(PO_4)_2 + 2H_2SO_4$
= 300 g + 189,7 g = 489,7 g

2. Hukum Perbandingan Tetap (Hukum Proust)

Senyawa yang sama meskipun berasal dari daerah berbeda atau dibuat dengan cara yang berbeda ternyata mempunyai komposisi yang sama. Contohnya, hasil analisis terhadap garam natrium klorida dari berbagai daerah sebagai berikut.

Asal	Massa Garam	Massa Natrium	Massa Klorida	Massa Na : Cl
Indramayu	2 gram	0,786 gram	1,214 gram	1 : 1,54
Madura	1,5 gram	0,59 gram	0,91 gram	1 : 1,54
Impor	2,5 gram	0,983 gram	1,517 gram	1 : 1,54

Sebagaimana ditunjukkan dalam perhitungan di atas, bahwa perbandingan massa Na terhadap Cl ternyata tetap, yaitu 1 : 1,54. Jadi, senyawa tersebut memenuhi hukum Proust.

> "Perbandingan massa unsur-unsur dalam suatu senyawa adalah tetap."

Contoh soal:
Jika reaksi antara gas hidrogen dengan gas oksigen menghasilkan 18 gram uap air, berapakah massa H dan O dalam H_2O? (massa atom relatif H = 1; O = 16).
Penyelesaian:
hidrogen + oksigen →air
H ? O ?
Dalam molekul H_2O, massa atom H : massa atom O
= 2(1) : 16
= 1 : 8
Oleh karena itu, massa 1 molekul H_2O = 1 + 8 = 9 satuan.
massa H = $\frac{Massa\ Atom\ H}{Massa\ Molekul\ H_2O}$ x massa senyawa H_2O

$= \frac{1}{9}$x 18 gram = 2 gram

massa O = $\frac{\text{massa atom O}}{\text{massa molekul H2O}}$ x massa senyawa H_2O

$= \frac{8}{9}$x 18 gram = 16 gram

3. Hukum Kelipatan Perbandingan (Hukum Dalton)

Hukum Proust dikembangkan lebih lanjut oleh para ilmuwan untuk unsur-unsur yang dapat membentuk lebih dari satu jenis senyawa. Salah seorang di antaranya adalah *John Dalton* (1766 – 1844). Dalton mengamati adanya suatu keteraturan yang terkait dengan perbandingan massa unsur-unsur dalam suatu senyawa. Untuk memahami hal ini, perhatikan tabel hasil percobaan reaksi antara nitrogen dengan oksigen berikut.

Tabel 2. Reaksi antara Nitrogen dan Oksigen

Jenis Senyawa	Massa Nitrogen yang Direaksikan	Massa Oksigen yang Direaksikan	Massa Senyawa yang Terbentuk
Nitrogen monoksida	0,875 gram	1,00 gram	1,875 gram
Nitrogen dioksida	1,75 gram	1,00 gram	2,75 gram

Dengan massa oksigen yang sama, ternyata perbandingan massa nitrogen dalam senyawa nitrogen dioksida dan senyawa nitrogen monoksida merupakan bilangan bulat dan sederhana.

$$\frac{\text{Massa nitrogen dalam senyawa nitrogen dioksida}}{\text{Massa nitrogen dalam senyawa nitrogen monoksida}} = \frac{1{,}75 \text{ gram}}{0{,}87 \text{ gram}} = \frac{2}{1}$$

"Jika dua jenis unsur bergabung membentuk lebih dari satu senyawa, dan jika, massa salah satu unsur dalam senyawa tersebut sama, sedangkan massa unsur lainnya berbeda, maka perbandingan massa unsur lainnya dalam senyawa tersebut merupakan bilangan bulat sederhana."

Contoh soal:

Karbon bereaksi dengan oksigen membentuk senyawa A dan B dengan komposisi sebagai berikut:

Senyawa A : 2,41 g karbon dan 3,22 g oksigen

Senyawa B : 6,71 g karbon dan 17,9 g oksigen

Tentukan angka banding karbon yang paling sederhana yang bereaksi dengan oksigen dengan massa yang sama.

Penyelesaian:

	Karbon	Oksigen	Karbon : Oksigen	
Senyawa A	2,41	3,22	1 : 1,33	= 0,75 : 1
Senyawa B	6,71	17,9	1: 2,67	= 0,37 : 1

Jadi, perbandingan jumlah atom C dalam senyawa A dan senyawa B adalah 2 : 1.

4. Hukum Perbandingan Volum (Hukum Gay - Lussac)

Pada tahun 1808 Josep Louis Gay Lussac dari Perancis menyelidiki hubungan antara volum gas-gas dalam suatu reaksi kimia. Ia menemukan bahwa pada suhu dan tekanan yang sama, satu volum gas oksigen bereaksi dengan dua volum gas hidrogen menghasilkan dua volum uap air.

Dari data percobaan tersebut Gay Lussac menyimpulkan:

> "Pada suhu dan tekanan yang sama, volume gas-gas yang bereaksi dan volume gas-gas hasil reaksi berbanding sebagai bilangan bulat dan sederhana."

Berikut contoh perbandingan volum pada reaksi-reaksi gas pada kondisi (suhu dan tekanan) yang sama.

a) H_2 (g) + Cl_2 (g) → 2HCl(g) Perbandingan volum $H_2 : Cl_2 : HCl = 1 : 1 : 2$
1 vol 1 vol 2 vol

b) 2 NH_3 (g) → N_2 (g) + 3 H_2 (g) Perbandingan volum $NH_3 : N_2 : H_2 = 2 : 1 : 3$
2 vol 1 vol 3 vol

Hukum ini hanya berlaku untuk reaksi-reaksi gas yang susunan molekulnya sederhana. Hukum perbandingan volum ini diperoleh semata-mata dari hasil percobaan. Berdasarkan hukum ini, kita dapat menghitung volum gas pada suatu reaksi, jika volum salah satu gas diketahui.

Contoh soal:
Salah satu komponen gas elpiji yang biasa digunakan dalam kegiatan rumah tangga adalah gas propana (C3H8). Pada suhu dan tekanan tertentu, gas propana terbakar sempurna dengan oksigen menurut reaksi berikut:

$$C_3H_{8(g)} + 5O_{2(g)} \rightarrow 3CO_{2(g)} + 4H2O_{(g)}$$

Bila reaksi ini memerlukan 3 L gas oksigen, berapa volume C3H8 yang bereaksi dan gas-gas lain yang dihasilkan?

Penyelesaian:
Persamaan reaksi: $C_3H_{8(g)} + 5O_{2(g)} \rightarrow 3CO_{2(g)} + 4H_2O_{(g)}$
? 3 L

Perbandingan volume = perbandingan koefisien.

$$\frac{Volume\ C_3H_8}{Volume\ O_2} = \frac{Koefisien\ C_3H_8}{Koefisien\ O_2}$$

Volume $C_3H_8 = \frac{Koefisien\ C_3H_8}{Koefisien\ O_2}$ x Volume $O_2 = \frac{1}{5}$ x 3L = 0,6 L

5. Hipotesis Avogadro

Hipotesis Avogadro berbunyi :

> "Pada suhu dan tekanan yang sama, semua gas bervolume sama mengandung jumlah molekul yang sama pula".

Berdasarkan hipotesis tersebut Ananda dapat menentukan jumlah molekul gas lain, jika volumnya diketahui.

Contoh Soal :

Gas nitrogen dan gas hidrogen dapat bereaksi membentuk gas amoniak (NH_3) pada keadaan tekanan dan suhu yang sama. Jika 40 molekul gas nitrogen, berapa molekul gas hidrogen yang diperlukan dan berapa molekul gas NH_3 yang dihasilkan?

Penyelesaian:

Reaksi	:	N_2 (g)	+ $3H_2$ (g)	→	2 NH_3 (g)
Perbandingan koefisien	:	1	: 3	: 2	
Perbandingan volum	:	1 vol	: 3 vol	: 2 vol	
Perbandingan molekul	: 40 molekul		: $\frac{3}{1}x40\ molekul$	: $\frac{2}{1}x40\ molekul$	

Gas H_2 yang diperlukan : 3 x 40 molekul = 120 molekul
Gas NH_3 yang terjadi : 2 x 40 molekul = 80 molekul
Jadi, gas H_2 yang diperlukan adalah 120 molekul dan NH_3 yang terjadi adalah 80 molekul.

C. Rangkuman

1. Hukum Kekekalan Massa (Hukum Lavoisier) berbunyi jumlah massa zat-zat sebelum dan sesudah reaksi adalah sama.
   Zat A + Zat B → Zat C
   Massa A + B = massa C
2. Hukum Perbandingan Tetap (Hukum Proust) berbunyi perbandingan massa unsur-unsur penyusun dalam tiap senyawa selalu tetap.
   Unsur A + Unsur B → Senyawa C
   Massa A: massa B selalu tetap membentuk senyawa C
3. Hukum Kelipatan Perbandingan (Hukum Dalton) berbunyi jika ada dua senyawa yang dibentuk dari dua unsur yang sama dan massa satu unsur pada kedua senyawa itu sama maka massa unsur yang lainnya mempunyai angka perbandingan yang sederhana dan bulat.
   Unsur A + Unsur B → Senyawa I : AB
   Senyawa II : A_2B_3
   Massa unsur A sama, maka massa unsur $B_I : B_{II} = 2 : 3$
4. Hukum Perbandingan Volum (Hukum Gay Lussac) berbunyi pada temperatur dan tekanan yang sama perbandingan volum gas-gas yang bereaksi dan gas hasil reaksi merupakan bilangan bulat dan mudah.
   1 volum gas A + 1 volum gas B → 2 volum gas C
   Volum A : Volum B : Volum C = 1 : 1 : 2
5. Hukum Avogadro berbunyi pada temperatur dan tekanan yang sama, semua gas pada volum yang sama mengandung jumlah molekul yang sama pula.
   P dan T sama: $A_2 + B_2 \rightarrow 2AB$
   Jumlah molekul A_2: Jumlah molekul B_2: Jumlah molekul AB = 1 : 1 : 2

D. Penugasan Mandiri

Hukum dasar kimia sangat penting bagi pemecahan masalah pada ilmu kimia dan ilmu pengetahuan alam lainnya. Ada beberapa ahli yang berjasa pada penemuan ini. Cobalah cari informasi tentang penemu hukum-hukum ini secara lengkap, bagaimana sejarahnya sampai mendapatkan penemuan-penemuan yang berharga untuk memotivasimu dalam belajar kimia. Informasi bisa didapat dari buku-buku, internet, majalah atau ensiklopedia. Buat laporannya dengan singkat!

E. Latihan Soal

Jawablah pertanyaan-pertanyaan berikut dengan tepat!

1. Berikut ini tabel reaksi antara tembaga dan belerang (sulfur) yang menghasilkan tembaga(II) sulfida berdasarkan Hukum Kekekalan Massa. Lengkapi tabel dan tulis persamaan reaksinya.

No	Massa sebelum reaksi		Massa sesudah reaksi Tembaga (II) sulfida (gram)
	Tembaga (gram)	Belerang (gram)	
1	0,24		0,36
2	0,30	0,15	
3		0,20	0,60
4	0,60	0,40	

2. Logam natrium jika direaksikan dengan gas oksigen akan dihasilkan natrium oksida. Data beberapa percobaannya adalah sebagai berikut.

Sampel	Massa Senyawa (gram)	Massa Natrium (gram)	Massa Oksigen (gram)
A	1,020	0,757	0,263
B	1,548	1,149	0,399
C	1,382	1,025	0,357

   a. Tentukan perbandingan massa natrium dengan massa oksigen pembentuk senyawa pada setiap percobaan.
   b. Apakah data tersebut sesuai dengan hukum perbandingan tetap? Jelaskan!
   c. Tulis reaksi pada percobaan tersebut!

3. Perbandingan massa N dan O dalam senyawa NO dan NO_2 adalah sebagai berikut.

Senyawa	Massa Pembentuk (gram)	
	N	O
NO	21	24
NO_2	28	64

   Buktikan apakah kedua rumus senyawa tersebut memenuhi Hukum Kelipatan Perbandingan?

4. Dua liter gas propana, C_3H_8 bereaksi dengan gas oksigen menghasilkan karbon dioksida dan uap air.
   Tentukan:
   a. volum gas O_2 yang diperlukan;
   b. volum gas CO_2 yang dihasilkan;
   c. volum uap air yang dihasilkan.

5. Dua liter gas metana dibakar menurut reaksi
   CH_4 (g) + 2 O_2 (g) → CO_2 (g) + 2 H_2O(g).
   Jika dalam 1 liter gas metana terdapat 100.000 molekul, tentukan jumlah molekul gas CO_2 dan gas H_2O yang dihasilkan!

Kunci Jawaban

1.

No	Massa sebelum reaksi		Massa sesudah reaksi Tembaga (II) sulfida (gram)
	Tembaga (gram)	Belerang (gram)	
1	0,24	0,12	0,36
2	0,30	0,15	0,45
3	0,40	0,20	0,60
4	0,60	0,40	1,00

Persamaan reaksi : $Cu + S \rightarrow CuS$

(Skor = 20)

2. a.

Massa Natrium (gram)	Massa Oksigen (gram)	Massa Na : O
0,757	0,263	2,88 : 1
1,149	0,399	2,88 : 1
1,025	0,355	2,88 : 1

b. Sesuai dengan hukum perbandingan tetap karena perbandingan massa unsur-unsur dalam ketiga sampel (A, B, dan C) sama atau tetap.

c. Persamaan reaksi : $4Na + O_2 \rightarrow 2Na_2O$

(Skor = 20)

3. Jika massa N pada senyawa NO disamakan dengan massa N pada NO_2 yaitu 28, maka massa O pada NO dapat dihitung sebagai berikut:

$\frac{28}{21}$ x 24 gram = 32 gram

Perbandingan massa menjadi:

Senyawa	Massa Pembentuk (gram)	
	N	O
NO	28	32
NO_2	28	64

Dari perbandingan ini untuk perbandingan massa N yang sama ternyata perbandingan massa oksigennya 32 : 64 atau 1 : 2 yang merupakan bilangan bulat dan sederhana.

Jadi, kedua rumus ini memenuhi Hukum Kelipatan Perbandingan.

(Skor = 20)

4. $C_3H_8(g) + 5\ O_2(g) \rightarrow 3CO_2(g) + 4\ H_2O(g)$

		$C_3H_8(g)$	:	$O_2(g)$	:	$CO_2(g)$	:	$H_2O(g)$
Perbandingan koefisien	=	1	:	5	:	3	:	4
Perbandingan volume	=	1 L	:	5 L	:	3 L	:	4 L
		2 L	:	10 L	:	6 L	:	8 L

Jadi :

a. volum gas O_2 yang diperlukan adalah 10 L
b. volum gas CO_2 yang dihasilkan adalah 6 L
c. volum uap air yang dihasilkan adalah 8 L

(Skor = 20)

5. $CH_4(g) + 2\ O_2(g) \rightarrow CO_2(g) + 2\ H_2O(g)$

		$CH_4(g)$	:	$O_2(g)$	:	$CO_2(g)$	:	$H_2O(g)$
Perbandingan koefisien	=	1	:	2	:	1	:	2
Perbandingan volume	=	1 L	:	2 L	:	1 L	:	2 L

Perbandingan molekul = 100.000 molekul : 200.000 molekul : 100.000 molekul : 200.000 molekul

Jadi jumlah molekul gas CO_2 dan gas H_2O yang dihasilkan adalah 100.000 molekul dan 200.000 molekul.

(Skor = 20)

Cocokkanlah jawaban Ananda dengan Kunci Jawaban. Hitunglah jawaban yang benar. Kemudian, gunakan rumus berikut untuk mengetahui tingkat penguasaan Ananda terhadap materi Kegiatan Pembelajaran 3.

$$\text{Nilai} = \frac{\text{Jumlah Skor perolehan}}{\text{Jumlah Skor Maksimum}} \times 100\%$$

Konversi tingkat penguasaan:

90 - 100% = baik sekali
80 - 89% = baik
70 - 79% = cukup
< 70% = kurang

Apabila mencapai tingkat penguasaan 80% atau lebih, Anda dapat meneruskan dengan Kegiatan Pembelajaran 4. **Bagus!** Jika masih di bawah 80%, Anda harus mengulangi materi Kegiatan Pembelajaran 3, terutama bagian yang belum dikuasai.

F. Penilaian Diri

Jawablah pertanyaan-pertanyaan berikut dengan jujur dan bertanggung jawab!

NO	PERTANYAAN	JAWABAN	
		YA	TIDAK
1	Saya dapat mengidentifikasi hukum-hukum dasar kimia.		
2	Saya dapat menerapkan hukum-hukum dasar kimia untuk menyelesaikan perhitungan kimia.		
3	Saya dapat menginterpretasi data hasil percobaan menggunakan hukum-hukum dasar kimia.		

Catatan :

Bila ada jawaban "Tidak", maka segera lakukan review pembelajaran, terutama pada bagian yang masih "Tidak". Bila semua jawaban "Ya", maka Anda dapat melanjutkan ke pembelajaran berikutnya.

KEGIATAN PEMBELAJARAN 4
KONSEP MOL

A. Tujuan Pembelajaran

Materi pada Kegiatan Pembelajaran 4 ini merupakan materi prasyarat untuk Kegiatan Pembelajaran berikutnya. Jadi setelah membaca dan mengikuti langkah-langkah atau arahan pada modul ini diharapkan Ananda dapat :

1. Memahami massa atom relatif (Ar) dan massa molekul relatif (Mr).
2. Menghitung massa atom relatif (Ar) dan massa molekul relatif (Mr).
3. Menerapkan massa atom relatif (Ar) dan massa molekul relatif (Mr) untuk menuliskan rumus kimia suatu senyawa dan menyelesaikan perhitungan kimia.
4. Menerapkan konsep mol untuk menyelesaikan perhitungan kimia.
5. Menentukan Rumus Empiris (RE) dan Rumus Molekul (RM) suatu senyawa.

B. Uraian Materi

1. Massa Atom Relatif (Ar) dan Massa Molekul Relatif (Mr)

Pada materi kimia sebelumnya tentang Struktur Atom, Ananda telah mengenal Ar atau massa atom relatif. Nah, pada kegiatan pembelajaran kali ini kita Kembali membahas tentang Ar ditambah tentang Mr (massa molekul relatif).

Massa Molekul Relatif (Mr) dan Massa Atom Relatif (Ar) menyatakan perbandingan massa atom unsur dengan massa atom C-12 atau secara matematik ditulis:

$$\mathbf{Ar} = \frac{\textit{Massa 1 atom unsur}}{\frac{1}{12}\,x\ \textit{massa 1 atom C}-12}$$

Massa atom relatif suatu unsur diperlukan untuk menentukan massa molekul relatif suatu senyawa baik yang berupa molekul unsur, molekul senyawa, dan senyawa ion. Massa molekul relatif dinyatakan dengan Mr.

Massa molekul relatif (Mr) dapat dinyatakan dengan menjumlahkan massa atom relatif (Ar) atom-atom unsur pembentuk senyawa.

$$\mathbf{Mr} = \Sigma\ Ar$$

Contoh :

Diketahui Ar H = 1; O = 16; S = 32; C = 12; N = 14.

Tentukan :

a. Mr H_2SO_4

b. Mr $CO(NH_2)_2$

Penyelesaian :

a. Mr H_2SO_4 = (2 x Ar H) + (1 x Ar S) + (4 x Ar O)
= (2 x 1) + (1 x 32) + (4 x 16)
= 2 + 32 + 64
= **98**

b. Mr $CO(NH_2)_2$ = (1 x Ar C) + (1 x Ar O) + (2 x Ar N) + (4 x Ar H)
= (1 x 12) + (1 x 16) + (2 x 14) + (4 x 1)
= 12 + 16 + 28 + 4
= **60**

2. Mol

Ananda, untuk menyatakan banyaknya suatu benda, sehari-hari dikenal satuan lusin, kodi, gros, dan rim. 1 lusin banyaknya 12, 1 gros banyaknya 144, 1 kodi banyaknya 20, dan 1 rim banyaknya 500. Nah, tahukah Ananda apa satuan zat dalam kimia?

Zat-zat yang terlibat dalam reaksi kimia tersebut mengandung partikel-partikel seperti atom, molekul, atau ion. Bayangkanlah bahwa 1 gram besi mengandung lebih dari 10^{20} butir-butir atom besi dan 1 mL air mengandung lebih dari 10^{20} molekul air, jadi sangat sulit menghitungnya.

Agar tidak mengalami kesulitan, maka jumlah partikel yang banyak itu diungkapkan dengan satuan jumlah. Para ahli kimia menyatakan satuan jumlah zat dalam kimia adalah **mol**. Bagaimana menentukan mol suatu zat? Ananda dapat melihat pada bagan **Jembatan Mol** berikut.

JEMBATAN MOL

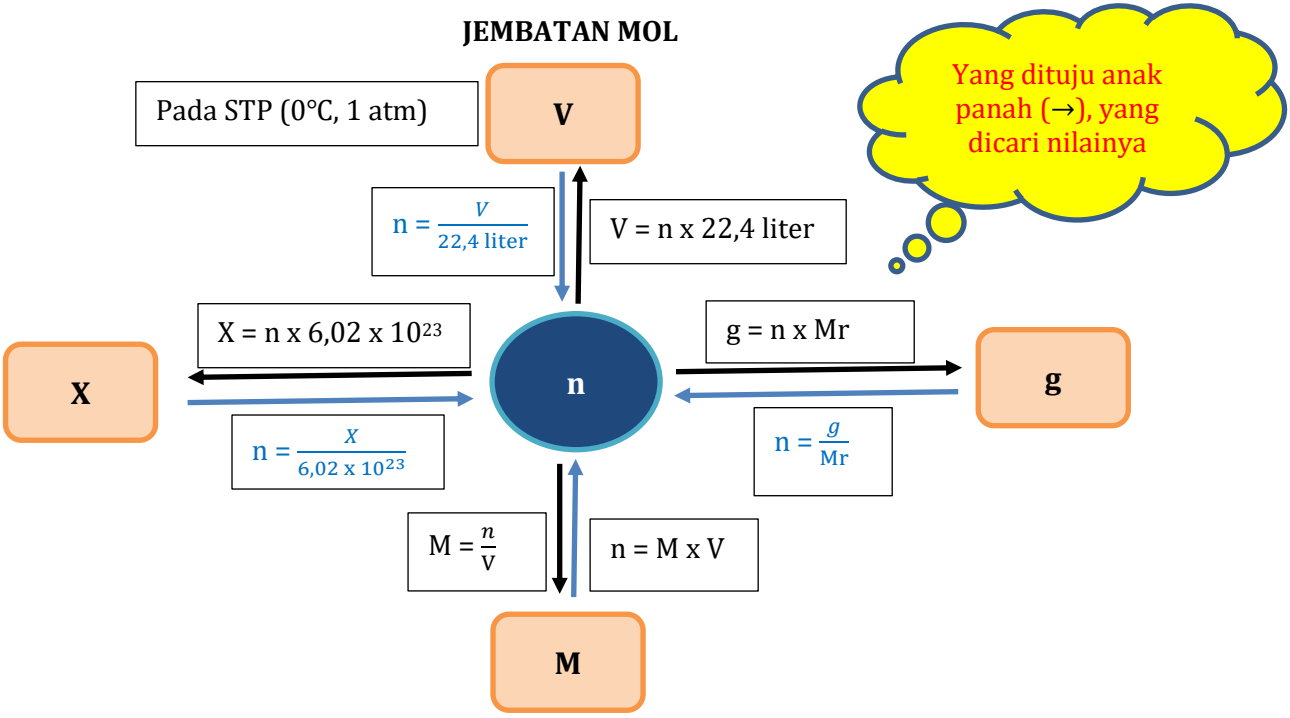

Keterangan :

n	: Jumlah mol (mol)
g	: Massa (gram)
V	: Volume (liter)
N	: Jumlah partikel (atom atau ion atau molekul)
M	: Molaritas (M)

Volume gas bergantung pada suhu dan tekanan. Beberapa keadaan suhu dan tekanan yang biasa dijadikan acuan penentuan volume gas sebagai berikut.

1. Keadaan Standar

Kondisi dengan suhu 0 °C dan tekanan 1 atm disebut keadaan standar dan dinyatakan dengan *STP (Standard Temperature and Pressure).* Rumus yang digunakan untuk mencari volume sama dengan yang tercantum pada Jembatan Mol.

2. **Keadaan Kamar**
   Kondisi pengukuran gas pada suhu 25 °C dan tekanan 1 atm disebut keadaan kamar dan dinyatakan dengan *RTP (Room Temperature and Pressure)*. Untuk mencari volume menggunakan persamaan gas ideal.

$$V = \frac{nRT}{P}$$

dengan: P = tekanan (atm)
V = volume gas (liter)
n = jumlah mol (mol)
R = tetapan gas = 0,082 L atm/mol K
T = 25 °C = 298 K

3. **Keadaan Tertentu dengan Suhu dan Tekanan yang Diketahui**
   Volume gas pada suhu dan tekanan yang diketahui dapat dihitung dengan menggunakan persamaan gas yang disebut persamaan gas ideal. Persamaan gas ideal, yaitu PV = nRT, untuk menentukan volume gas menjadi:

$$V = \frac{nRT}{P}$$

dengan: P = tekanan gas (atm)
V = volume gas (liter)
n = jumlah mol gas (mol)
R = tetapan gas = 0,082 L atm/mol K
T = suhu mutlak gas (K = 273 + suhu celcius)

4. **Keadaan yang Mengacu pada Keadaan Gas Lain**
   Pada suhu dan tekanan yang sama, volume gas hanya bergantung pada jumlah molnya. Misalkan gas pertama dengan jumlah mol n_1 dan volume V_1 dan gas kedua dengan jumlah mol n_2 dan volume V_2, maka pada suhu dan tekanan yang sama berlaku:

$$\frac{V_1}{V_2} = \frac{n_1}{n_2} \text{ atau } \frac{n_1}{V_1} = \frac{n_1}{V_2}$$

Perhatikan contoh-contoh berikut agar Ananda lebih memahami tentang hubungan mol dengan besaran lainnya.

Contoh Soal

1. Suatu sampel logam mengandung 5 mol emas murni (Au).
   a. Apakah jenis partikel unsur emas?
   b. Berapakah jumlah partikel dalam sampel tersebut?

   Penyelesaian:
   a. Emas adalah unsur logam, sehingga jenis partikelnya adalah **atom** emas.
   b. Jumlah partikel dalam 5 mol emas murni adalah:
   X = n × 6,02 × 10^{23} partikel/mol
   = 5 mol × 6,02 × 10^{23} partikel/mol
   = **3,01 × 10^{24} atom emas**
2. Menghitung Massa Jika Diketahui Jumlah Mol Zat

Hitunglah massa dari:
a. 5 mol besi (Ar Fe = 56)
b. 0,75 mol urea $CO(NH_2)_2$ (Ar C = 12, O = 16, N = 14, dan H = 1)

Penyelesaian:
a. massa besi = g = n × Ar Fe
= 5 mol × 56 mol/gram
= **80 gram**
b. massa urea = g = n × Mr $CO(NH_2)_2$
= 0,75 mol × 60 mol/gram
= **45 gram**

3. Menghitung Mol Jika Diketahui Massa Zat
Hitunglah banyaknya mol dari:
a. 2,3 gram natrium (Ar Na = 23)
b. 45 gram $C_6H_{12}O_6$ (Ar C = 12, H = 1, dan O = 16)

Penyelesaian:
a. n = $\frac{g}{\text{Ar}} = \frac{2{,}3\ gram}{23\ gram/mol} = \mathbf{0{,}1\ mol}$
b. Mr C6H12O6 = (6 x Ar C) + (12 x Ar H) + (6 x Ar O)
= (6 x 12) + (12 x 1) + (6 x 16)
= 72 + 12 + 96
= 180
n = $\frac{g}{\text{Mr}} = \frac{45\ gram}{180\ gram/mol} = \mathbf{0{,}25\ mol}$

4. Tentukan volume dari 2 mol gas nitrogen jika diukur pada:
a. keadaan standar (STP)
b. keadaan kamar (RTP)
c. suhu 30 °C dan tekanan 1 atm
d. suhu dan tekanan yang sama di mana 0,5 mol gas oksigen mempunyai volume 15 liter

Penyelesaian:
a. Pada keadaan standar (STP)
V = n × 22,4 liter
= 2 mol × 22,4 liter/mol
= **44,8 liter**
b. Pada keadaan kamar (RTP)
V = $\frac{nRT}{P} = \frac{2\ mol\ x\ 0{,}082\ \frac{\text{L.atm}}{\text{mol K}}\ x\ 298\ K}{1\ atm}$ = **48,8 liter**
c. Pada suhu 30 °C dan tekanan 1 atm
T = 273 + 30 = 303 K
V = $\frac{nRT}{P} = \frac{2\ mol\ x\ 0{,}082\ \frac{\text{L.atm}}{\text{mol K}}\ x\ 303\ K}{1\ atm}$ = **49,7 liter**

d. Pada suhu dan tekanan yang sama di mana 0,5 mol gas oksigen mempunyai volume 15 liter

$$\frac{V_1}{V_2} = \frac{n_1}{n_2}$$
$$\frac{V_{O_2}}{V_{N_2}} = \frac{n_{O_2}}{n_{N_2}}$$
$$\frac{15\ liter}{V_{N_2}} = \frac{0{,}5\ mol}{2\ mol}$$

$$V_{N_2} = \frac{2\ mol}{0{,}5\ mol}\ x\ 15\ liter$$
$$V_{N_2} = 4\ x\ 15\ liter$$
$$V_{N_2} = \mathbf{60\ liter}$$

5. Hitunglah jumlah molekul O_2 yang terkandung dalam 2 liter gas oksigen pada suhu 0 °C dan tekanan 1 atm. (L = 6,02 × 10^{23})

   Penyelesaian:

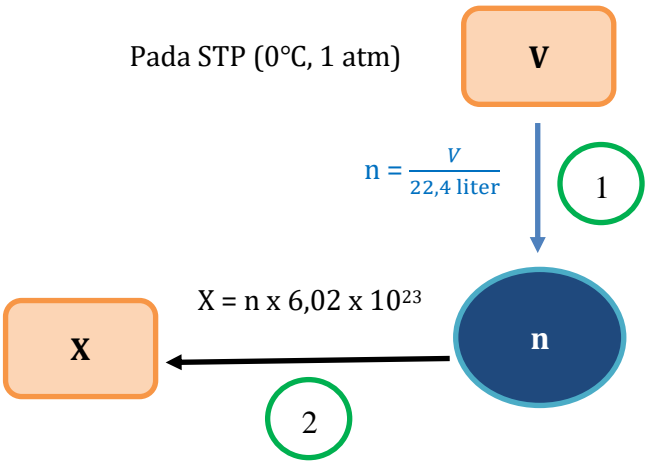

   Karena yang diketahui volume gas oksigen pada STP dan yang ditanyakan adalah jumlah molekul O_2, maka rumus yang digunakan ada dua. Pada jembatan mol ***start*** **dari V dan *finish* di X.**

   1 $\quad n = \frac{V}{22{,}4\ \text{liter}}$
$$= \frac{2\ liter}{22{,}4\ liter}$$
$$= 0{,}089\ mol$$

   2 $\quad X = n \times 6{,}02 \times 10^{23}$
$$= 0{,}089\ \text{mol} \times 6{,}02 \times 10^{23}$$
$$= 0{,}536 \times 10^{23}\ \text{molekul}$$

   Jadi, jumlah molekul O_2 yang terkandung dalam 2 liter gas O_2 adalah **0,536 × 10^{23} molekul**

3. Penentuan Rumus Kimia Senyawa

Ananda yang hebat, suatu senyawa mempunyai dua macam rumus yaitu Rumus Molekul (RM) dan Rumus Empiris (RE). Rumus Molekul adalah rumus sebenarnya dari senyawa, sedangkan Rumus Empiris adalah rumus paling sederhana dari senyawa.

a. Menentukan Rumus Empiris (RE) Berdasarkan Ar dan Mr

Dalam menentukan rumus empiris zat, perbandingan mol unsur-unsur dalam zat haruslah merupakan perbandingan paling sederhana.

Berdasarkan Ar, Mr, dan persentase unsur-unsur pembentuk senyawa, Ananda dapat menentukan rumus kimia senyawa dengan langkah-langkah sebagai berikut.

a. Tuliskan lambang unsur.
b. Tuliskan perbandingan % massanya.

c. Bagi % massa dengan Ar unsur tersebut, sehingga didapat perbandingan jumlah unsur-unsur.
d. Bagi dengan angka terkecil sehingga didapat perbandingan yang sederhana. Agar lebih memahami, perhatikan contoh soal berikut.

Contoh Soal
Tentukan rumus empiris dari senyawa yang mengandung 59% natrium dan 41% belerang! (Ar Na = 23, S = 32).

Penyelesaian:
Perbandingan % massa Na dan S = 59% : 41%
Perbandingan jumlah unsur Na dan S $= \frac{59}{23} : \frac{41}{32}$
$= 2{,}56 : 1{,}28$
$= \frac{2{,}56}{1{,}28} : \frac{1{,}28}{1{,}28}$
Perbandingan unsur Na dan S = 2 : 1
Rumus Empiris = $\mathbf{Na_2S}$

b. Menentukan Rumus Molekul (RM)
Rumus molekul atau rumus sebenarnya dari senyawa merupakan kelipatan dari rumus empirisnya.

Mr Rumus Molekul = n x Mr Rumus Empiris

atau

RM = (RE)n

Contoh soal
Suatu senyawa organik dengan Mr = 90 tersusun dari 40% karbon; 6,6% hidrogen; dan sisanya oksigen (Ar C=12; H = 1; O = 16). Tentukan rumus molekul senyawa tersebut!

Penyelesaian:
C = 40%; H= 6,6% ; O= 53,4%
mol C : mol H : mol O $= \frac{40}{12} : \frac{6{,}6}{1} : \frac{53{,}4}{16}$
$= 3{,}3 : 6{,}6 : 3{,}3$
$= 1 : 2 : 1$
Rumus Empirisnya adalah : CH_2O

RM = (RE)n
90 = $(CH_2O)n$
90 = (Ar C + 2Ar H + Ar O)n
90 = (12 + (2x1) + 16)n
90 = (30)n
n $= \frac{90}{30}$
n = 3

Jadi, Rumus Molekulnya adalah $(CH_2O)_3$ = $\mathbf{C_3H_6O_3}$

C. Rangkuman

1. Massa atom relatif

$$\textbf{Ar} = \frac{Massa\ 1\ atom\ unsur}{\frac{1}{12}\ x\ massa\ 1\ atom\ C-12}$$

2. Massa molekul relatif (Mr) merupakan jumlah massa atom relatif unsur-unsur pembentuk satu molekul suatu senyawa.
3. Satuan jumlah zat dalam kimia adalah **mol**.
4.

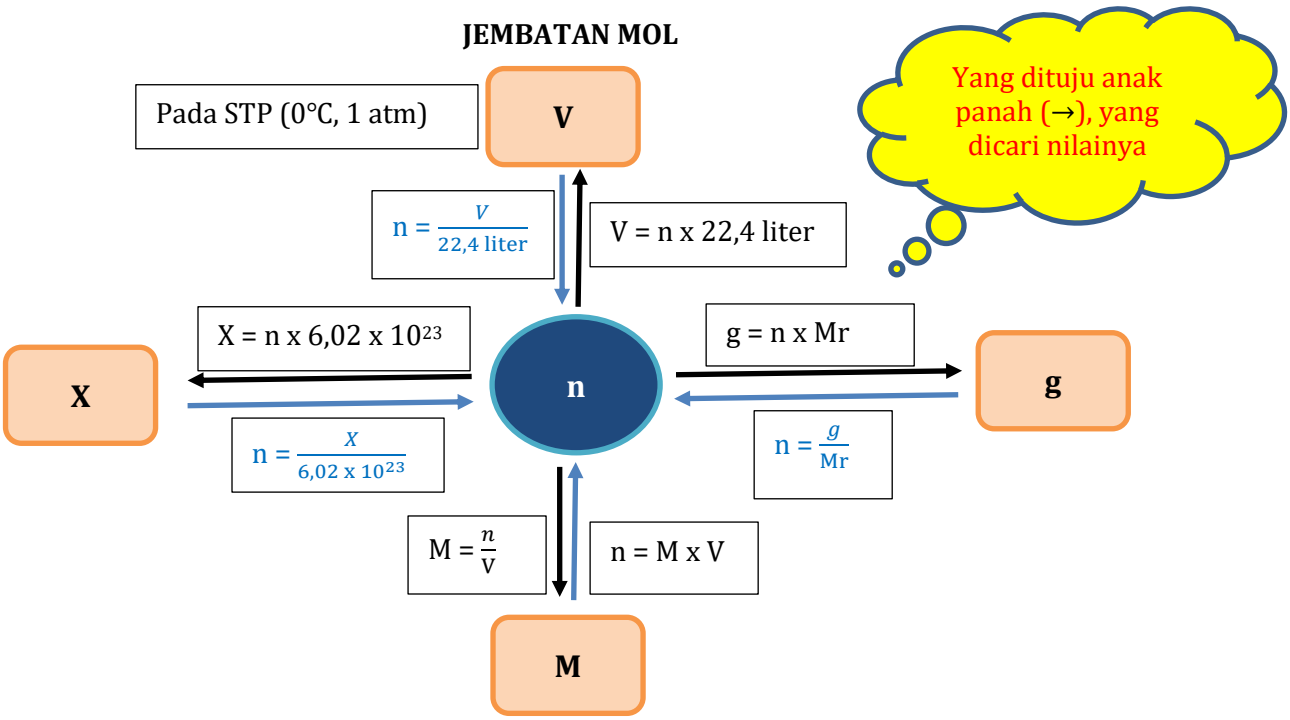

Hubungan mol dengan besaran lainnya digambarkan dalam suatu Jembatan Mol.

5. Volume gas dipengaruhi oleh suhu dan tekanan.
6. Kondisi dengan suhu 0 °C dan tekanan 1 atm disebut keadaan standar dan dinyatakan dengan *STP (Standard Temperature and Pressure).*
7. Kondisi pengukuran gas pada suhu 25 °C dan tekanan 1 atm disebut keadaan kamar dan dinyatakan dengan *RTP (Room Temperature and Pressure)*.
8. Volume gas pada suhu dan tekanan yang diketahui dapat dihitung dengan menggunakan persamaan gas yang disebut persamaan gas ideal, yaitu PV = nRT.
9. Pada suhu dan tekanan yang sama, volume gas hanya bergantung pada jumlah molnya.
10. Suatu senyawa mempunyai Rumus Empiris (RE) dan Rumus Molekul (RM).
11. Hubungan RE dan RM dinyatakan dengan rumus **RM = (RE)n**

D. Penugasan Mandiri

Agar Ananda semakin memahami tentang materi di Kegiatan Pembelajaran ini, lakukanlah kegiatan berikut ini secara mandiri !

Carilah 10 senyawa yang Ananda sering jumpai dalam kehidupan sehari-hari (di rumah atau lingkungan sekitar), kemudian tuliskan rumus molekul, rumus empiris dan carilah massa molekul relatifnya! Buatlah laporannya!

E. Latihan Soal

Jawablah pertanyaan-pertanyaan berikut dengan tepat!

1. Tentukan Mr dari senyawa berikut.
   a. $Al_2(SO_4)_3$

   b. $CuSO_4 .5H_2O$
2. Suatu sampel gas O_2 mengandung $1,505 \times 10^{23}$ partikel.
   a. Apa jenis partikel gas O_2?
   b. Berapa banyaknya mol O_2 tersebut?
3. Berapakah massa dari 2 mol glukosa $C_6H_{12}O_6$ (Ar C = 12, H = 1, O = 16)?
4. Tentukan volume dari 0,6 mol gas hidrogen yang diukur pada:
   a. keadaan standar (STP)
   b. keadaan kamar (RTP)
   c. suhu 28 °C dan tekanan 1 atm
   d. suhu dan tekanan yang sama pada saat 2 mol gas karbon monoksida volumenya 25 liter
5. Vanila yang digunakan untuk memberi cita rasa makanan mempunyai komposisi: 63,2% C, 5,2% H, dan 31,6% O (Ar C = 12, H = 1, dan O = 16). Tentukan rumus empirisnya!
6. Berapakah massa $C_6H_{12}O_6$ yang dibutuhkan untuk membuat 2 liter larutan $C_6H_{12}O_6$ 0,05 M (Ar C = 12, H = 1, O = 16)?

Kunci Jawaban

1.

a. Mr $Al_2(SO_4)_3$ = (2 x Ar Al) + (3 x Ar S) + (12 x Ar O)
= (2 x 13) + (3 x 32) + (12 x 16)

b. Mr $CuSO_4 .5 H_2O$= (1 x Ar Cu) + (1 x Ar S) + (4 x Ar O) + (10 x Ar H) + (5 x Ar O)
= (1 x 63,5) + (1 x 32) + (4 x 16) + (10 x 1) + (5 x 16)
= 63,5 + 32 + 64 + 10 + 80
= 249,5

(Skor = 10)

2.

a. Gas O_2 adalah unsur diatomik dengan partikel berupa molekul unsur.

b.

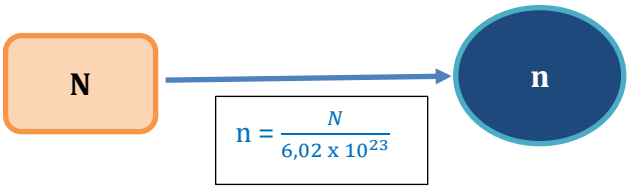

Banyaknya mol O_2 yang mengandung $1{,}505 \times 10^{23}$ partikel adalah:

$$n = \frac{N}{6{,}02 \times 10^{23}}$$

$$n = \frac{1{,}505 \ x \ 10^{23}}{6{,}02 \ x \ 10^{23}}$$

= **0,25 mol**

(Skor = 10)

3. Mr $C_6H_{12}O_6$ = 180
Massa 2 mol glukosa = 2 mol x 180 gram/mol = 360 gram
Jadi, massa dari 2 mol glukosa = **360 gram**.
(Skor = 10)

4.

a. Pada keadaan standar (STP)
V = n × 22,4 liter
= 0,6 mol × 22,4 liter/mol
= **13,44 liter**
Jadi, volume dari 0,6 mol gas hidrogen yang diukur pada keadaan standar (STP) adalah **13,44 liter**

b. Pada keadaan kamar (RTP)

$$V = \frac{nRT}{P} = \frac{0{,}6 \ mol \ x \ 0{,}082 \ \frac{L.atm}{mol\ K} \ x \ 298 \ K}{1 \ atm} = \mathbf{14{,}66\ liter}$$

Jadi, volume dari 0,6 mol gas hidrogen yang diukur pada keadaan kamar (RTP) adalah **14,66 liter**

c. Pada suhu 28 °C dan tekanan 1 atm
T = 273 + 28 = 301 K

$$V = \frac{nRT}{P} = \frac{0{,}6 \ mol \ x \ 0{,}082 \ \frac{L.atm}{mol\ K} \ x \ 301 \ K}{1 \ atm} = \mathbf{14{,}81\ liter}$$

Jadi, volume dari 0,6 mol gas hidrogen yang diukur pada keadaan suhu 28 °C dan tekanan 1 atm adalah **14, 81 liter**

d. Pada suhu dan tekanan yang sama pada saat 2 mol gas karbon monoksida volumenya 25 liter

$$\frac{V_1}{V_2} = \frac{n_1}{n_2}$$

$$\frac{V_{CO}}{V_{H_2}} = \frac{n_{CO}}{n_{H_2}}$$
$$\frac{25\ liter}{V_{H_2}} = \frac{2\ mol}{0{,}6\ mol}$$
$$V_{N_2} = \frac{0{,}6\ mol}{2\ mol}\ x\ 25\ liter$$
$$V_{N_2} = 0{,}3\ x\ 25\ liter$$
$$V_{N_2} = \mathbf{7{,}5\ liter}$$

Jadi, volume dari 0,6 mol gas hidrogen yang diukur pada suhu dan tekanan yang sama pada saat 2 mol gas karbon monoksida volumenya 25 liter adalah $\mathbf{7{,}5\ liter}$

(Skor = 10)

5. Perbandingan % massa C, H dan O = 63,2% : 5,2% : 31,6%

Perbandingan jumlah unsur C, H dan O $= \frac{63{,}2}{12} : \frac{5{,}2}{1} : \frac{31{,}6}{16}$

$= 5{,}27 : 5{,}2 : 1{,}98$

$= \frac{5{,}27}{1{,}98} : \frac{5{,}2}{1{,}98} : \frac{1{,}98}{1{,}98}$

Perbandingan unsur C, H dan O = 2,66 : 2,66 : 1

= 8 : 8 : 3

Jadi, Rumus Empiris vanilla adalah $\mathbf{C_8H_8O_3}$

(Skor = 10)

6.

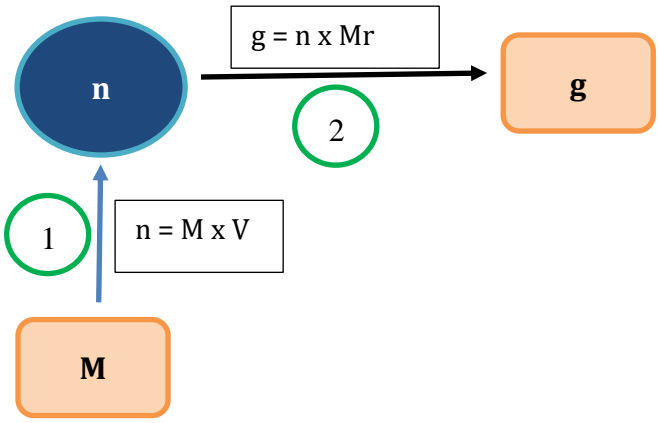

1 n = M x V = 0,05 M x 2 liter = 0,1 mol

2 g = n x Mr $C_6H_{12}O_6$
= 0,1 mol x [(6 x Ar C) + (12 x Ar H) + (6 x Ar O)]
= 0,1 mol x [(6 x 12) + (12 x 1) + (6 x 16)]
= 0,1 mol x 180
= **18 gram**

(Skor = 10)

Cocokkanlah jawaban Ananda dengan Kunci Jawaban. Hitunglah jawaban yang benar. Kemudian, gunakan rumus berikut untuk mengetahui tingkat penguasaan Ananda terhadap materi Kegiatan Pembelajaran 4.

$$\text{Nilai} = \frac{\text{Jumlah Skor perolehan}}{\text{Jumlah Skor Maksimum}} \times 100\%$$

Konversi tingkat penguasaan:

90 - 100% = baik sekali
80 - 89% = baik
70 - 79% = cukup
< 70% = kurang

Apabila mencapai tingkat penguasaan 80% atau lebih, Anda dapat meneruskan dengan Kegiatan Pembelajaran 5. **Bagus!** Jika masih di bawah 80%, Anda harus mengulangi materi Kegiatan Pembelajaran 4, terutama bagian yang belum dikuasai.

F. Penilaian Diri

Jawablah pertanyaan-pertanyaan berikut dengan jujur dan bertanggung jawab!

NO	PERTANYAAN	JAWABAN	
		YA	TIDAK
1	Saya dapat memahami massa atom relatif (Ar) dan massa molekul relatif (Mr).		
2	Saya dapat menghitung massa atom relatif (Ar) dan massa molekul relatif (Mr).		
3	Saya dapat menerapkan massa atom relatif (Ar) dan massa molekul relatif (Mr) untuk menuliskan rumus kimia suatu senyawa dan menyelesaikan perhitungan kimia.		
4	Saya dapat menerapkan konsep mol untuk menyelesaikan perhitungan kimia.		
5	Saya dapat menentukan Rumus Empiris (RE) dan Rumus Molekul (RM) suatu senyawa.		

Catatan :

Bila ada jawaban "Tidak", maka segera lakukan review pembelajaran, terutama pada bagian yang masih "Tidak". Bila semua jawaban "Ya", maka Anda dapat melanjutkan ke pembelajaran berikutnya.

KEGIATAN PEMBELAJARAN 5
KOMPOSISI ZAT DAN PEREAKSI PEMBATAS

A. Tujuan Pembelajaran

Setelah membaca dan mengikuti langkah-langkah atau arahan pada modul ini diharapkan Ananda dapat:

1. Menentukan komposisi zat dalam senyawa.
2. Menuliskan rumus senyawa hidrat.
3. Menyelesaikan perhitungan kimia pada suatu persamaan reaksi kimia.
4. Menentukan pereaksi pembatas pada reaksi kimia.

B. Uraian Materi

1. Komposisi Zat

Ananda yang hebat, salah satu kegiatan penting dalam ilmu kimia adalah melakukan percobaan untuk mengidentifikasi zat. Ada dua kegiatan dalam identifikasi zat, yakni analisis kualitatif dan analisis kuantitatif. Analisis kualitatif digunakan untuk menentukan jenis komponen penyusun zat. Sedangkan analisis kuantitatif dilakukan untuk menentukan massa dari setiap komponen penyusun zat. Dengan mengetahui jenis dan massa dari setiap komponen penyusun zat, kita dapat mengetahui komposisi zat tersebut.

a. Komposisi Zat dalam persen massa

Komposisi zat dinyatakan dalam persen massa (% massa). Perhitungan persen massa untuk setiap komponen dapat menggunakan persamaan berikut.

$$\textbf{Persen massa komponen penyusun zat} = \frac{\textbf{massa komponen}}{\textbf{massa zat}}\ x\ \mathbf{100\%}$$

Contoh Soal

a. Seorang ahli kimia melakukan analisis terhadap sejumlah sampel zat. Ia menemukan bahwa sampel seberat 65 gram tersebut mengandung 48 gram karbon, 9 gram hidrogen, dan 8 gram oksigen. Nyatakan komposisi zat tersebut dalam persen massa!

Penyelesaian

Massa zat (sampel) = 65 gram

Komponen Penyusun	Massa (gram)	Persen Massa
Karbon (C)	48	Persen Massa C = $\frac{massa\ C}{massa\ zat}$x 100% = $\frac{48\ gram}{65\ gram}\ x\ 100\%$ = **73,85%**
Hidrogen (H)	9	Persen Massa H = $\frac{massa\ H}{massa\ zat}$x 100% = $\frac{9\ gram}{65\ gram}\ x\ 100\%$ = **13,85%**
Oksigen (O)	8	Persen Massa O = $\frac{massa\ O}{massa\ zat}$x 100% = $\frac{8\ gram}{65\ gram}\ x\ 100\%$ = **12,30%**

b. Analisis sampel menunjukkan terdapat 40% kalsium, 12% karbon, dan 48% oksigen. Jika diketahui massa sampel tersebut adalah 25 gram, tentukan massa dari masingmasing unsur dalam sampel!

Penyelesaian

Massa zat (sampel) = 25 gram

Komponen Penyusun	Persen Massa (%)	Massa Komponen
Kalsium (Ca)	40	Massa Ca = Persen massa Ca x massa zat $= 40\% \ x \ 25 \ gram$ $= \frac{40}{100} \ x \ 25 \ gram$ **= 10 gram**
Karbon (C)	12	Massa Ca = Persen massa C x massa zat $= 12\% \ x \ 25 \ gram$ $= \frac{12}{100} \ x \ 25 \ gram$ **= 3 gram**
Oksigen (O)	48	Massa Ca = Persen massa Ca x massa zat $= 48\% \ x \ 25 \ gram$ $= \frac{48}{100} \ x \ 25 \ gram$ **= 12 gram**

b. Komposisi Zat Secara Teoritis

Komposisi zat secara teoritis merupakan komposisi zat yang ditentukan dari rumus kimianya. Untuk zat berupa senyawa, komposisinya secara teoritis dapat dinyatakan dalam persen massa unsur dalam senyawa dengan membandingkan Ar unsur dan Mr senyawa.

$$\textbf{Persen massa unsur dalam senyawa (\%)} = \frac{\textit{angka indeks x Ar unsur}}{\textit{Mr senyawa}} \ x \ 100\%$$

Contoh Soal

Tentukan persen massa unsur C, H, dan O dalam senyawa glukosa ($C_6H_{12}O_6$)! (Ar C = 12, H = 1, dan O = 16)!

Penyelesaian

Mr $C_6H_{12}O_6$ = 180

Unsur Penyusun $C_6H_{12}O_6$	Persen Massa Unsur dalam $C_6H_{12}O_6$
Karbon (C)	Persen massa unsur C (%) $= \frac{6 \ x \ Ar \ C}{\text{Mr } C_6H_{12}O_6} = \frac{6 \ x \ 12}{180} \ x \ 100\% = \mathbf{40\%}$
Hidrogen (H)	Persen massa unsur H (%) $= \frac{12 \ x \ Ar \ H}{\text{Mr } C_6H_{12}O_6} = \frac{12 \ x \ 1}{180} \ x \ 100\% = \mathbf{6,7\%}$
Oksigen (O)	Persen massa unsur O (%) $= \frac{6 \ x \ Ar \ O}{\text{Mr } C_6H_{12}O_6} = \frac{6 \ x \ 16}{180} \ x \ 100\% = \mathbf{53,3\%}$

c. Menentukan Rumus Air Kristal (Rumus Kimia Hidrat)

Air kristal merupakan molekul air yang terjebak di dalam suatu kristal. Kristal merupakan zat padat yang memiliki bentuk teratur. *Hidrat* adalah zat padat yang mengikat beberapa molekul air sebagai bagian dari struktur kristalnya.

Contoh :

Terusi ($CuSO_4 .5H_2O$) : tembaga(II) sulfat pentahidrat
Gipsum ($CaSO_4 .2H_2O$) : kalsium sulfat dihidrat
Garam inggris ($MgSO_4 .7H_2O$) : magnesium sulfat heptahidrat

Jumlah kristal air dalam suatu kristal dapat kita tentukan dengan beberapa cara, diantaranya:

a. Dengan memanaskan suatu kristal hingga air kristalnya terlepas setelah dipanaskan. Kristal tersebut ditimbang terlebih dahulu untuk mengetahui selisih beratnya dengan kristal yang sudah mengalami pemanasan. Dari selisih berat tersebut kita dapat menentukan jumlah air kristal.
b. Dengan menganalisis melalui reaksi kimia

Contoh Soal

Suatu hidrat tembaga(II) sulfat dipanaskan, ternyata beratnya berkurang sebanyak 36%. Tentukan rumus molekul hidrat tersebut! (Ar Cu=63,5; S=32; O=16; H=1)

Penyelesaian

	$CuSO_4.xH_2O$ →	$CuSO_4$ +	$x\ H_2O$
	100%	(100-36)%	36%
	100%	64%	36%

Mr $CuSO_4$ = (1 x Ar Cu) + (1 x Ar S) + (4 x Ar O)
= (1 x 63,5) + (1 x 32) + (4 x 16)
= 159,5

Mr H_2O = (2 x Ar H) + (1 x Ar O)
= (2 x 1) + (1 x 16)
= 18

$CuSO_4 . xH_2O$ bisa ditulis $1CuSO_4 . xH_2O$, artinya perbandingan mol **$CuSO_4 : H_2O = 1 : x$**

Perbandingan jumlah mol $CuSO_4$ dengan H_2O = mol $CuSO_4$: mol H_2O

$$= 1 : x$$
$$= \frac{64}{159,5} : \frac{36}{18}$$
$$= 0,4 \text{ mol} : 2 \text{ mol}$$
$$= \frac{0,4 \text{ mol}}{0,4 \text{ mol}} : \frac{2 \text{ mol}}{0,4\ mol}$$
$$= \mathbf{1} : \mathbf{5}$$

Jadi, rumus senyawa hidrat tersebut adalah **$CuSO_4 . 5H_2O$**

2. Menggunakan persamaan reaksi dalam perhitungan kimia

Ananda yang hebat, untuk menyelesaikan perhitungan kimia pada suatu persamaan reaksi kimia membutuhkan penerapan hukum-hukum dasar kimia dan konsep mol.

Langkah umum perhitungan zat dalam reaksi adalah buat persamaan reaksi setara --> ubah jumlah zat menjadi mol --> gunakan perbandingan koefisien = perbandingan mol untuk menghitung jumlah zat yang ditanyakan --> ubah mol zat ditanya menjadi besaran jumlah zat yang ditanyakan.

Perhatikan contoh berikut!

Padatan silikon bereaksi habis dengan gas klorin membentuk lelehan silikon tetraklorida menurut persamaan reaksi: $Si\ (s) + 2Cl_2\ (g) \rightarrow SiCl_4\ (l)$

a. Berapa mol gas klorin yang diperlukan untuk bereaksi habis dengan 30 gr silikon?
b. Berapa mol silikon tetraklorida yang dihasilkan? (Ar Si = 28, Cl= 35,5)

Langkah-langkah penyelesaian soal

	$Si\ (s)$ +	$2Cl_2\ (g)$	→	$SiCl_4\ (l)$
Mula-mula:	x mol	2x mol		–
Reaksi :	–x mol	–2x mol		+x mol
Sisa :	0 mol	0 mol		x mol

Pada kondisi mula-mula, mol Si dimisalkan x mol

$n\ Si = \frac{g}{Ar\ Si} = \frac{30\ gram}{28\ gram/mol} = 1,071\ mol$ ⇝ x mol = 1,071 mol

Jadi, harga x = 1,071 mol

a. mol Cl_2 yang diperlukan = 2x mol = 2 x 1,071 mol = **2, 142 mol**
b. mol $SiCl_4$ yang dihasilkan = x mol = **1, 071 mol**

3. Pereaksi Pembatas

Pereaksi pembatas adalah pereaksi yang habis lebih dahulu

Di dalam suatu reaksi kimia, perbandingan mol zat-zat pereaksi yang ditambahkan tidak selalu sama dengan perbandingan koefisien reaksinya. Apabila zat-zat yang direaksikan tidak ekivalen, maka salah satu pereaksi akan habis lebih dahulu sedangkan pereaksi yang lain bersisa.

Cara menentukan pereaksi pembatas adalah mol masing-masing zat pereaksi dibagi koefisien, kemudian pilih **hasil bagi yang kecil sebagai pereaksi pembatas.**

Contoh Soal

Satu mol larutan natrium hidroksida (NaOH) direaksikan dengan 1 mol larutan asam sulfat (H_2SO_4) sesuai reaksi:

$2\ NaOH_{(aq)} + H_2SO_{4\ (aq)} \longrightarrow Na_2SO_{4\ (aq)} + 2\ H_2O_{(l)}$

Tentukan:

a. pereaksi pembatas
b. pereaksi yang sisa
c. mol Na_2SO_4 dan mol H_2O yang dihasilkan

Penyelesaian

	$2NaOH_{(aq)}$ +	$H_2SO_{4(aq)}$	⟶	$Na_2SO_{4(aq)}$	+ $2H_2O_{(l)}$
Mula-mula:	1 mol	1 mol		-	-
Bereaksi :	1 mol	$\frac{1}{2}x1\ mol$=0,5 mol		$\frac{1}{2}x1\ mol$=0,5 mol	$\frac{1}{1}x1\ mol$=1 mol
Sisa :	-	0,5 mol		0,5 mol	1 mol

RUAS KIRI PANAH	RUAS KANAN PANAH
Sisa = Mula-mula - Bereaksi	Sisa = Mula-mula + Bereaksi

a. Untuk menentukan pereaksi pembatas, jumlah mol mula-mula masing-masing pereaksi dibagi dengan koefisiennya.

$$\frac{mol\ NaOH}{koefisien\ NaOH} = \frac{1\ mol}{2} = 0{,}5\ mol$$
$$\frac{mol\ H_2SO_4}{koefisien\ H_2SO_4} = \frac{1\ mol}{1} = 1\ mol$$

Karena hasil bagi NaOH < H_2SO_4, maka **NaOH adalah pereaksi pembatas**, sehingga NaOH akan habis bereaksi lebih dahulu

b. Pereaksi yang sisa adalah **H_2SO_4**
c. mol Na_2SO_4 yang dihasilkan = **0,5 mol**
   mol H_2O yang dihasilkan = **1 mol**

C. Rangkuman

1. Persen massa unsur dalam senyawa (%) = $\frac{angka\ indeks\ x\ Ar\ unsur}{Mr\ senyawa}\ x\ 100\%$
2. *Air kristal* merupakan molekul air yang terjebak di dalam suatu kristal. Kristal merupakan zat padat yang memiliki bentuk teratur.
3. *Hidrat* adalah zat padat yang mengikat beberapa molekul air sebagai bagian dari struktur kristalnya.
4. Dalam suatu reaksi kimia, pereaksi yang terlebih dulu habis bereaksi disebut sebagai pereaksi pembatas.
5. Langkah umum perhitungan zat dalam reaksi adalah buat persamaan reaksi setara --> ubah jumlah zat menjadi mol --> gunakan perbandingan koefisien = perbandingan mol untuk menghitung jumlah zat yang ditanyakan --> ubah mol zat ditanya menjadi besaran jumlah zat yang ditanyakan.
6. Cara menentukan pereaksi pembatas adalah mol masing-masing zat pereaksi dibagi koefisien, kemudian pilih hasil bagi yang kecil sebagai pereaksi pembatas.

D. Penugasan Mandiri

Di bidang pertanian pupuk merupakan keperluan penting bagi keberhasilan panen. Misalnya tanaman kentang memerlukan pupuk yang mengandung nitrogen yang bisa didapat dari Urea ($CO(NH_2)_2$) dan ZA $(NH_4)_2SO_4$. Carilah harga masing-masing pupuk di toko pupuk. Hitung kadar nitrogen pada masing-masing pupuk, berdasarkan kadar nitrogen dan harga pupuk tersebut pilih pupuk mana menurutmu yang paling efektif dan efisien bagi para petani. Buat laporan perhitungannya dalam sebuat tabel seperti berikut.

Pupuk	Rumus Kimia	Harga Pupuk per Kg	% N	Harga N per Kg
Urea	$CO(NH_2)_2$	……..	…..	…….
ZA	$(NH_4)_2SO_4$	……..	…..	…….

E. Latihan Soal

Jawablah pertanyaan-pertanyaan berikut dengan tepat!

1. Hitung massa masing-masing unsur dalam 20 gram $Fe_2(SO_4)_3$! (Ar Fe = 56, S = 32, O = 16 ; Mr $Fe_2(SO_4)_3$ = 400)
2. 24,0 gram magnesium sulfat anhidrat bergabung dengan 25,2 gram air membentuk senyawa magnesium sulfat hidrat. Tentukan rumus senyawa hidrat tersebut! (Mr $MgSO_4$ = 120, H_2O = 18)
3. Diketahui 4 gram kalsium karbonat direaksikan dengan larutan hidrogen klorida.
   a. Tulis persamaan reaksi yang terjadi.
   b. Hitung massa garam yang terbentuk.
   c. Hitung volume gas yang terbentuk (STP).
   (Ar Ca = 40; C = 12; O = 16; H = 1; Cl = 35,5)

4. 100 mL larutan $Ca(OH)_2$ 0,1 M direaksikan dengan 100 mL larutan HCl 0,1 M sesuai reaksi: $Ca(OH)_{2(aq)} + 2\ HCl_{(aq)} \longrightarrow CaCl_{2(aq)} + 2\ H_2O_{(l)}$. Tentukan pereaksi pembatas!

Penyelesaian

1. Jumlah mol $Fe_2(SO_4)_3$ = $\frac{20\ gram}{400\ gram/mol}$ = 0,05 mol

   Pada 0,05 mol $Fe_2(SO_4)3$ mengandung Fe, S, dan O sebagai berikut.
   - Fe = 2 x 0,05 mol = 0,1 mol = 0,1 mol x 56 gram/mol = 5,6 gram
   - S = 3 x 0,05 mol = 0,15 mol = 0,15 mol x 32 gram/mol = 4,8 gram
   - O = 12 x 0,05 mol= 0,6 mol = 0,6 mol x 16 gram/mol = 9,6 gram

   (Skor = 25)

2.

	$MgSO_4$	**H_2O**
Mr	120	18
Jumlah Mol	$\frac{24{,}0\ gram}{120\ gram/mol} = 0{,}2\ mol$	$\frac{25{,}2\ gram}{18\ gram/mol} = 1{,}4\ mol$
Perbandingan Mol	$\frac{0{,}2\ mol}{0{,}2\ mol}$	$\frac{1{,}4\ mol}{0{,}2\ mol}$
	1	**7**

   Jadi, rumus senyawa hidrat : **$MgSO_4$. 7 H_2O**

   (Skor = 25)

3.

   a. Persamaan reaksi: $CaCO_3 + 2HCl \rightarrow CaCl_2 + H_2O + CO_2$

   b. c.

$CaCO_3$	+	2HCl	→	$CaCl_2$	+	H_2O	+	CO_2
Gr = 4 gram n = $\frac{4}{100}$ = 0,04 mol				Gr = ? n = $\frac{koef\ dit}{koef\ diket} x n_{diket}$ = $\frac{1}{1}\ x\ 0{,}04\ mol$ = 0,04 mol Gr = n x Mr $CaCl_2$ = 0,04 molx111 = **4,44 gram**				V = ? (STP) n = $\frac{koef\ dit}{koef\ diket} x n_{diket}$ = $\frac{1}{1}\ x\ 0{,}04\ mol$ = 0,04 mol V (STP) = n x 22,4 L = 0,04x22,4 = **0,896** L

   b. Jadi, massa garam ($CaCl_2$) yang terbentuk adalah **4,44 gram.**

   c. Jadi, volume gas CO_2 yang terbentuk (STP) adalah **0,896 L.**

   (Skor = 25)

4. Reaksi: $Ca(OH)_2(aq) + 2\ HCl(aq) \longrightarrow CaCl_2(aq) + 2\ H_2O(l)$.

   Untuk menentukan pereaksi pembatas, jumlah mol mula-mula masing-masing pereaksi dibagi dengan koefisiennya.

   mol $Ca(OH)_2$ = M × V = 0,1 mol/liter × 0,1 liter = 0,01 mol

$$\frac{mol\ Ca(OH)2}{koefisien\ Ca(OH)2} = \frac{0{,}01\ mol}{1} = 0{,}01\ mol$$

   mol HCl = M x V = 0,1 mol/liter x 0,1 liter = 0,01 mol

$$\frac{mol\ HCl}{koefisien\ HCl} = \frac{0{,}01\ mol}{2} = 0{,}005\ mol$$

   Karena hasil bagi HCl < $Ca(OH)_2$, maka **HCl adalah pereaksi pembatas**

   (Skor = 25)

Cocokkanlah jawaban Ananda dengan Kunci Jawaban. Hitunglah jawaban yang benar. Kemudian, gunakan rumus berikut untuk mengetahui tingkat penguasaan Ananda terhadap materi Kegiatan Pembelajaran 5.

$$\text{Nilai} = \frac{\text{Jumlah Skor perolehan}}{\text{Jumlah Skor Maksimum}} \times 100\%$$

Konversi tingkat penguasaan:

90 - 100%	= baik sekali	70 - 79%	= cukup
80 - 89%	= baik	< 70%	= kurang

Apabila mencapai tingkat penguasaan 80% atau lebih, Anda dapat meneruskan dengan Kegiatan Pembelajaran di modul berikutnya. **Bagus!** Jika masih di bawah 80%, Anda harus mengulangi materi Kegiatan Pembelajaran 5, terutama bagian yang belum dikuasai.

F. Penilaian Diri

Jawablah pertanyaan-pertanyaan berikut dengan jujur dan bertanggung jawab!

NO	PERTANYAAN	JAWABAN	
		YA	TIDAK
1	Saya dapat menentukan komposisi zat dalam senyawa.		
2	Saya dapat menuliskan rumus senyawa hidrat.		
3	Saya dapat menyelesaikan perhitungan kimia pada suatu persamaan reaksi kimia.		
4	Saya dapat menentukan pereaksi pembatas pada reaksi kimia.		

Catatan :

Bila ada jawaban "Tidak", maka segera lakukan review pembelajaran, terutama pada bagian yang masih "Tidak". Bila semua jawaban "Ya", maka Anda dapat melanjutkan ke pembelajaran berikutnya.

EVALUASI

Pilihlah salah satu jawaban yang Benar!

1. Rumus kimia senyawa yang terbentuk dari ion K^+ , Fe^{3+}, Cu^{2+}, SO_4^{2-}, dan PO_4^{3-} yang benar adalah … .
   A. $Fe_2(SO_4)_3$ dan $Cu_3(PO_4)_2$
   B. KSO_4 dan $Fe(SO_4)_3$
   C. K_2SO_4 dan $Fe_2(SO_4)_2$
   D. K_2SO_4 dan Fe_3PO_4
   E. $Fe_3(PO_4)_2$ dan $CuSO_4$

2. Soda abu mempunyai rumus kimia K_2CO_3. Senyawa itu mempunyai nama … .
   A. kalium karbonat
   B. kalsium karbonat
   C. dikalium karbonat
   D. kalium karbon oksida
   E. kalium bikarbonat

3. Nama senyawa berikut yang benar adalah … .
   A. K_2O = dikalium oksida
   B. Ag_2O = perak oksida
   C. Hg_2O = merkuri oksida
   D. Fe_2O_3 = besi(II) oksida
   E. $MnSO_3$ = mangan sulfida

4. Rumus molekul dari asam klorida, asam sulfat, dan asam fosfat berturut-turut adalah … .
   A. HClO, H_2S, dan H_3PO_3
   B. HCl, H_2SO_3, dan H_3PO_4
   C. $HClO_3$, H_2SO_4, dan H_2PO_4
   D. HCl, H_2SO_4, dan H_3PO_4
   E. HCl, HNO_3, dan H_2PO_3

5. Diketahui reaksi $NaOH + HCl \longrightarrow NaCl + H_2O$. Yang merupakan pereaksi adalah ….
   A. NaOH dan H_2
   B. NaCl dan H_2O
   C. HCl dan H_2O
   D. NaOH dan H_2O
   E. NaOH dan HCl

6. Di antara persamaan reaksi berikut, yang sudah setara adalah… .
   A. $Cr_2O_3 + 2\ Al \longrightarrow Al_2O_3 + Cr$
   B. $Al + H_2SO_4 \longrightarrow Al_2(SO_4)_3 + H_2$
   C. $C_2H_5OH + O_2 \longrightarrow 2\ CO_2 + 3\ H_2O$
   D. $Mg(OH)_2 + 2\ HCl \longrightarrow MgCl_2 + 2\ H_2O$
   E. $Cu + H_2SO_4 \longrightarrow CuSO_4 + 3\ H_2O + SO_2$

7. Jika 24 gram karbon dibakar dengan gas oksigen dalam wadah tertutup rapat, maka hasil reaksi adalah . . . .
   A. sama dengan 24 gram
   B. lebih besar dari 24 gram
   C. lebih kecil dari 24 gram
   D. lebih besar atau lebih kecil dari 24 gram
   E. tidak dapat diramalkan

8. Diketahui data percobaan pembentukan senyawa pirit sebagai berikut.

Massa Besi (Fe)	Massa Belerang (S)	Massa Pirit (FeS_2)
7 gram	8 gram	15 gram
14 gram	16 gram	30 gram
21 gram	24 gram	45 gram

   Perbandingan Fe : S adalah … .
   A. 1 : 2
   B. 2 : 3
   C. 4 : 3
   D. 5 : 8
   E. 7 : 8

9. Sebanyak 6 liter campuran gas metana (CH_4) dan gas etana (C_2H_6) dapat dibakar sempurna dengan 19 liter gas oksigen pada suhu dan tekanan yang sama. Persamaan reaksinya:
   $CH_4 + 3\ O_2 \longrightarrow CO_2 + 2\ H_2O$
   $2C_2H_6 + 7\ O_2 \longrightarrow 4\ CO_2 + 6\ H_2O$
   Volume gas CH_4 dan C_2H_6 berturut-turut adalah … liter.
   A. 1 dan 5
   B. 5 dan 1
   C. 4 dan 2
   D. 2 dan 4
   E. 2 dan 3

10. Pada suhu dan tekanan tertentu, 10 liter gas NO bereaksi dengan 5 liter gas O_2, sehingga menghasilkan 10 liter gas N_xO_y pada suhu dan tekanan yang sama. Rumus molekul senyawa N_xO_y adalah … .
   A. NO_2
   B. N_2O_4
   C. N_2O_3
   D. N_2O_5
   E. N_2O

11. Logam aluminium yang dapat dihasilkan dari 10.000 kg bauksit murni menurut reaksi: $2\ Al_2O_{3\ (s)} \longrightarrow 4\ Al_{(s)} + 3\ O_{2(g)}$ (Ar Al = 27 dan O = 16) adalah … .
   A. 8 000 kg
   B. 6.600 kg
   C. 5.300 kg
   D. 4.700 kg
   E. 1.900 kg

12. Jika diketahui massa atom relatif (Ar) H = 1, S = 32, O = 16 dan massa molekul relatif $(NH_4)_2SO_4$ = 132, maka massa atom relatif (Ar) N adalah … .
   A. 7
   B. 12
   C. 14
   D. 20
   E. 28

13. Jika diketahui Ar Ca = 40, C = 12, O = 16 dan bilangan Avogadro = $6{,}02\times10^{23}$, maka 50 gram $CaCO_3$ mempunyai jumlah molekul … .
   A. $3{,}01 \times 10^{21}$
   B. $3{,}01 \times 10^{22}$
   C. $6{,}02 \times 10^{22}$
   D. $3{,}01 \times 10^{23}$
   E. $1{,}204 \times 10^{23}$

14. Massa dari 4,48 liter gas X_2 pada keadaan standar (STP) adalah 14,2 gram. Massa atom relatif unsur X tersebut adalah ... .
   A. 35,5
   B. 71
   C. 105,5
   D. 142
   E. 213

15. Massa glukosa ($C_6H_{12}O_6$) yang harus dilarutkan dalam 500 mL air untuk membuat larutan glukosa ($C_6H_{12}O_6$) 0,2 M (Ar C = 12, H = 1, dan O = 16) adalah ... .
   A. 9 gram
   B. 18 gram
   C. 36 gram
   D. 54 gram
   E. 90 gram

16. Dalam 100 gram senyawa terdapat 40% kalsium, 12% karbon, dan 48% oksigen. Jika Ar Ca = 40, C = 12, dan O = 16, maka rumus empiris senyawa tersebut adalah ... .
   A. CaCO
   B. $CaCO_2$
   C. $CaCO_3$
   D. Ca_2CO_3
   E. CaC_2O

17. Dalam 100 gram pupuk urea ($CO(NH_2)_2$) terdapat 22,4 gram nitrogen (Ar C = 12, O = 16, N = 14, H = 1). Kadar nitrogen dalam pupuk urea tersebut adalah … .

A. 96%
B. 48%
C. 44,8%
D. 23,3%
E. 22,4%

18. Apabila kristal $BaCl_2 .x\ H_2O$ (Ar Ba = 137, Cl = 35,5, H = 1, dan O = 16) mengandung 14,75% air kristal, maka rumus yang tepat untuk kristal tersebut adalah … .
A. $BaCl_2 .H_2O$
B. $BaCl_2 .2\ H_2O$
C. $BaCl_2 .3\ H_2O$
D. $BaCl_2 .4\ H_2O$
E. $BaCl_2 .5\ H_2O$

19. Penguraian 24,5 gram $KClO_3$ (Ar K = 39, Cl = 35,5, dan O = 16) menurut reaksi:
$2\ KClO_3 \longrightarrow 2\ KCl + 3\ O_2$.
Pada keadaan standar dihasilkan gas oksigen sebanyak … .
A. 2,24 liter
B. 4,48 liter
C. 6,72 liter
D. 8,96 liter
E. 11,2 liter

20. Sejumlah 3,2 gram gas CH_4 dibakar dengan 16 gram O_2 sesuai reaksi:
$CH_4\ (g) + 2\ O_2\ (g) \longrightarrow CO_2\ (g) + 2\ H_2O(l)$
Jika Ar C = 12, H = 1, dan O = 16, maka massa CO_2 yang terbentuk adalah … .
A. 1,1 gram
B. 2,2 gram
C. 8,8 gram
D. 11 gram
E. 22 gram

KUNCI JAWABAN EVALUASI

1. A
2. A
3. B
4. D
5. E
6. D
7. B
8. E
9. D
10. A
11. C
12. C
13. D
14. B
15. B
16. C
17. E
18. B
19. C
20. C

DAFTAR PUSTAKA

Brady, James E. 1990. *General Chemistry, Principles & Structure, fifth edition.* New York: John Wiley & Son.

Devi, K. Poppy, dkk. 2009. *KIMIA 1 Kelas X SMA dan MA*. Jakarta : Pusat Perbukuan Departemen Pendidikan Nasional.

Permana, Irvan. 2009. *Memahami KIMIA SMA/MA Untuk Kelas X, Semester 1 dan 2.* Jakarta : Pusat Perbukuan Departemen Pendidikan Nasional.

Utami, Budi, dkk. 2009. *KIMIA Untuk SMA/MA Kelas X*. Jakarta : Pusat Perbukuan Departemen Pendidikan Nasional.